Skalierte Rechtecke zeichnen Name:

Zeichnen Sie jedes Rechteck im angezeigten Maßstab und bestimmen Sie die neuen Abmessungen.

1)

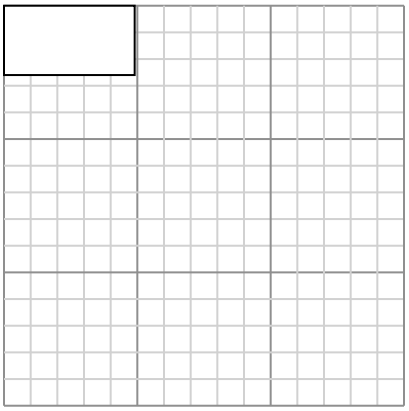

Das Rechteck unten hat die Abmessungen: 4.9 • 2.6

Create another rectangle that is scaled to 9 times the size of the current rectangle.

2)

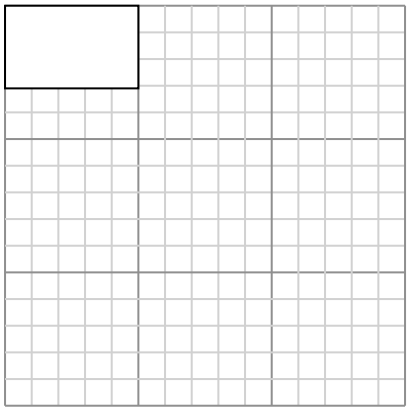

Das Rechteck unten hat die Abmessungen: 5 • 3.1

Create another rectangle that is scaled to 9 times the size of the current rectangle.

3)

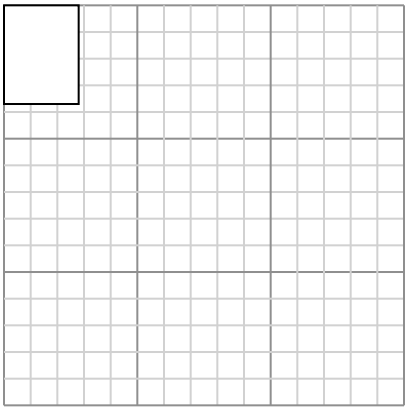

Das Rechteck unten hat die Abmessungen: 2.8 • 3.7

Create another rectangle that is scaled to 9 times the size of the current rectangle.

4)

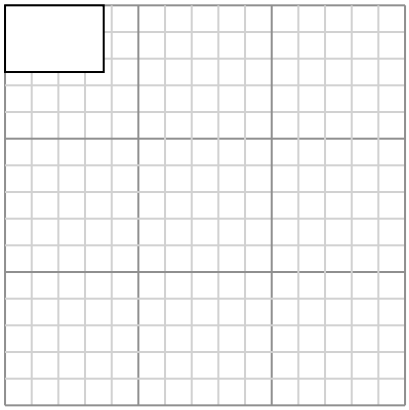

Das Rechteck unten hat die Abmessungen: 3.7 • 2.5

Create another rectangle that is scaled to 9 times the size of the current rectangle.

5)

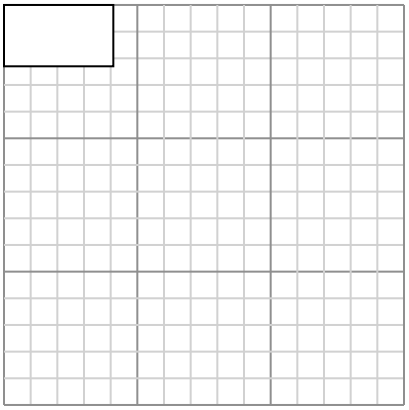

Das Rechteck unten hat die Abmessungen: 4.1 • 2.3

Create another rectangle that is scaled to 9 times the size of the current rectangle.

6)

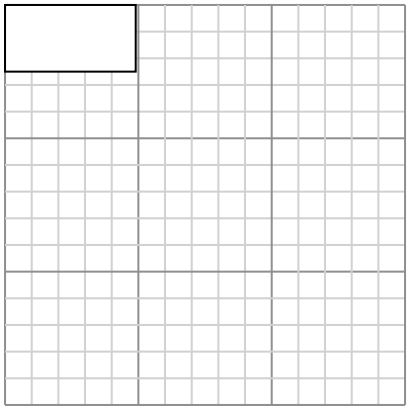

Das Rechteck unten hat die Abmessungen: 4.9 • 2.5

Create another rectangle that is scaled to 9 times the size of the current rectangle.

Antworten

1. _____
2. _____
3. _____
4. _____
5. _____
6. _____

1-6	83	67	50	33	17	0

Skalierte Rechtecke zeichnen Name: **Lösungsschlüssel**

Zeichnen Sie jedes Rechteck im angezeigten Maßstab und bestimmen Sie die neuen Abmessungen.

1)

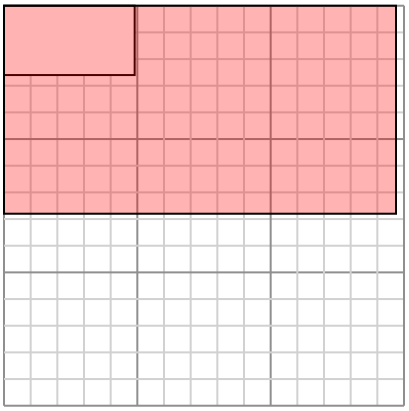

Das Rechteck unten hat die Abmessungen: 4.9 • 2.6

Create another rectangle that is scaled to 9 times the size of the current rectangle.

2)

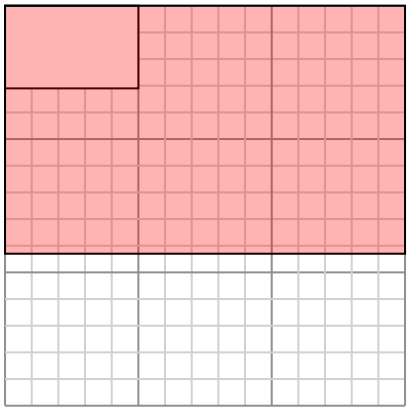

Das Rechteck unten hat die Abmessungen: 5 • 3.1

Create another rectangle that is scaled to 9 times the size of the current rectangle.

3)

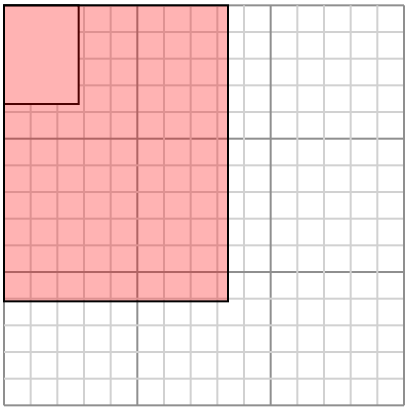

Das Rechteck unten hat die Abmessungen: 2.8 • 3.7

Create another rectangle that is scaled to 9 times the size of the current rectangle.

4)

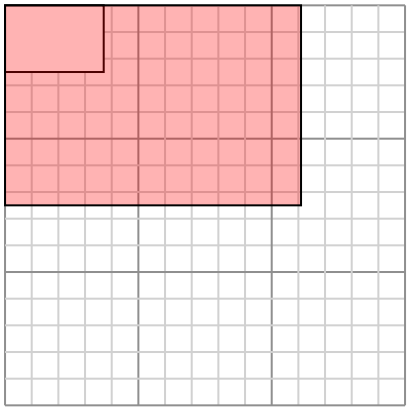

Das Rechteck unten hat die Abmessungen: 3.7 • 2.5

Create another rectangle that is scaled to 9 times the size of the current rectangle.

5)

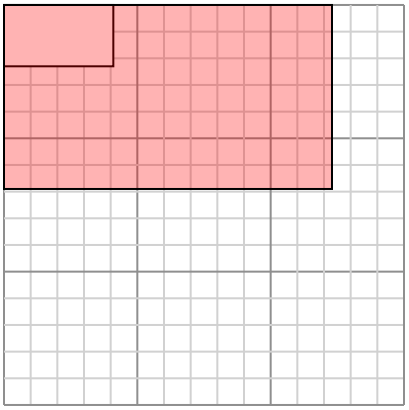

Das Rechteck unten hat die Abmessungen: 4.1 • 2.3

Create another rectangle that is scaled to 9 times the size of the current rectangle.

6)

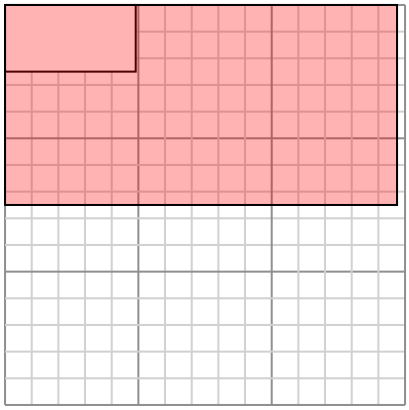

Das Rechteck unten hat die Abmessungen: 4.9 • 2.5

Create another rectangle that is scaled to 9 times the size of the current rectangle.

Antworten

1. **14,7•7,8**
2. **15•9,3**
3. **8,4•11,1**
4. **11,1•7,5**
5. **12,3•6,9**
6. **14,7•7,5**

1-6	83	67	50	33	17	0

Skalierte Rechtecke zeichnen Name:

Zeichnen Sie jedes Rechteck im angezeigten Maßstab und bestimmen Sie die neuen Abmessungen.

1)

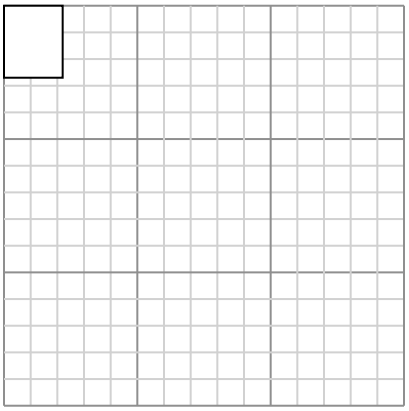

Das Rechteck unten hat die Abmessungen: 2.2 • 2.7

Create another rectangle that is scaled to 16 times the size of the current rectangle.

2)

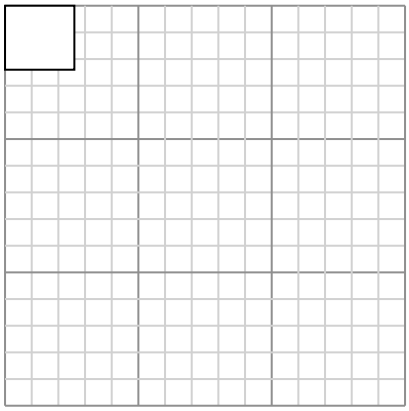

Das Rechteck unten hat die Abmessungen: 2.6 • 2.4

Create another rectangle that is scaled to 16 times the size of the current rectangle.

3)

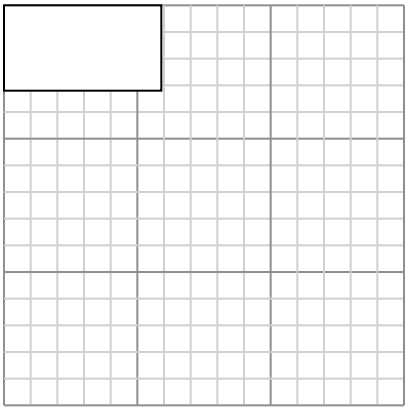

Das Rechteck unten hat die Abmessungen: 5.9 • 3.2

Create another rectangle that is scaled to 4 times the size of the current rectangle.

4)

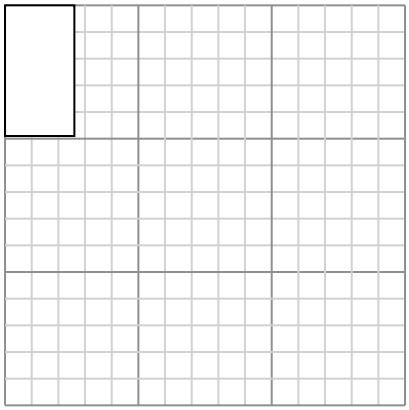

Das Rechteck unten hat die Abmessungen: 2.6 • 4.9

Create another rectangle that is scaled to 9 times the size of the current rectangle.

5)

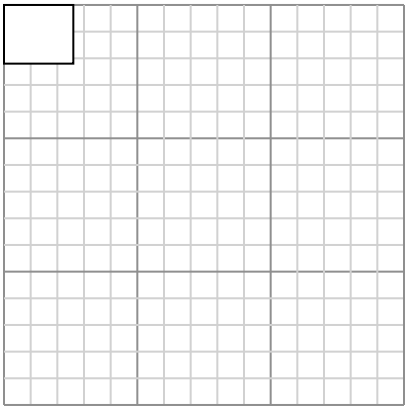

Das Rechteck unten hat die Abmessungen: 2.6 • 2.2

Create another rectangle that is scaled to 16 times the size of the current rectangle.

6)

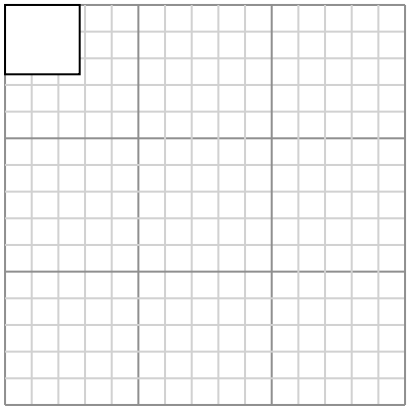

Das Rechteck unten hat die Abmessungen: 2.8 • 2.6

Create another rectangle that is scaled to 16 times the size of the current rectangle.

Antworten

1. _____
2. _____
3. _____
4. _____
5. _____
6. _____

1-6	83	67	50	33	17	0

Skalierte Rechtecke zeichnen Name: **Lösungsschlüssel**

Zeichnen Sie jedes Rechteck im angezeigten Maßstab und bestimmen Sie die neuen Abmessungen.

1)

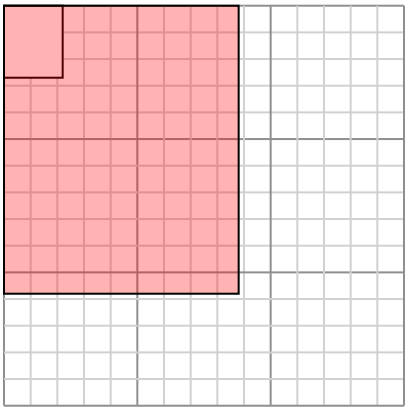

Das Rechteck unten hat die Abmessungen: 2.2 • 2.7

Create another rectangle that is scaled to 16 times the size of the current rectangle.

2)

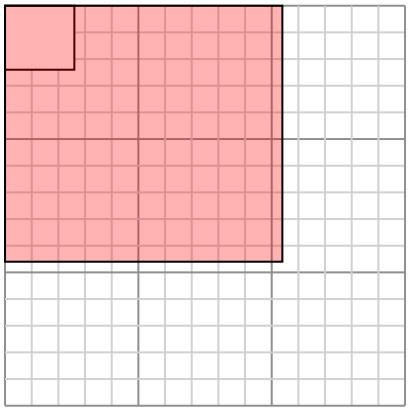

Das Rechteck unten hat die Abmessungen: 2.6 • 2.4

Create another rectangle that is scaled to 16 times the size of the current rectangle.

3)

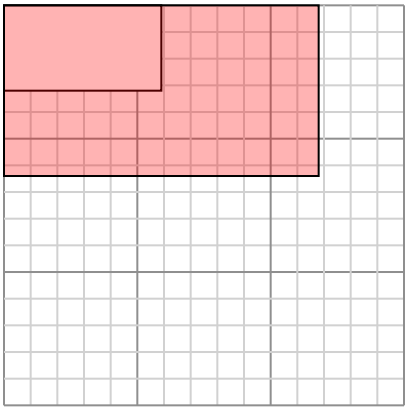

Das Rechteck unten hat die Abmessungen: 5.9 • 3.2

Create another rectangle that is scaled to 4 times the size of the current rectangle.

4)

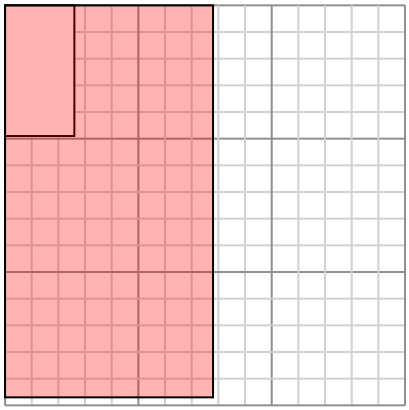

Das Rechteck unten hat die Abmessungen: 2.6 • 4.9

Create another rectangle that is scaled to 9 times the size of the current rectangle.

5)

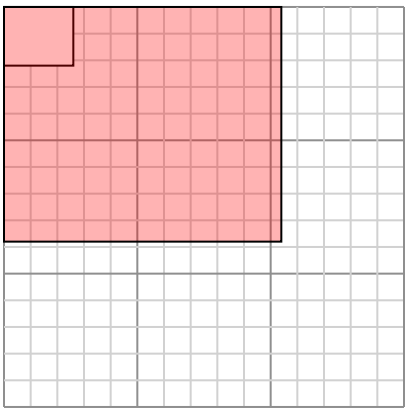

Das Rechteck unten hat die Abmessungen: 2.6 • 2.2

Create another rectangle that is scaled to 16 times the size of the current rectangle.

6)

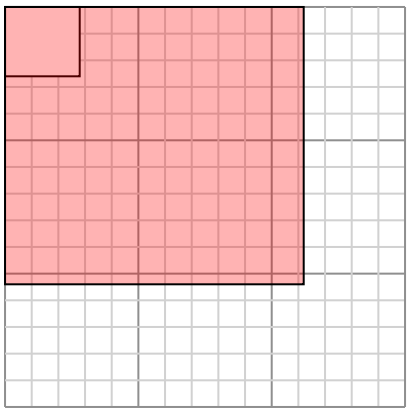

Das Rechteck unten hat die Abmessungen: 2.8 • 2.6

Create another rectangle that is scaled to 16 times the size of the current rectangle.

Antworten

1. **8,8•10,8**
2. **10,4•9,6**
3. **11,8•6,4**
4. **7,8•14,7**
5. **10,4•8,8**
6. **11,2•10,4**

1-6	83	67	50	33	17	0

Skalierte Rechtecke zeichnen Name:

Zeichnen Sie jedes Rechteck im angezeigten Maßstab und bestimmen Sie die neuen Abmessungen.

1)

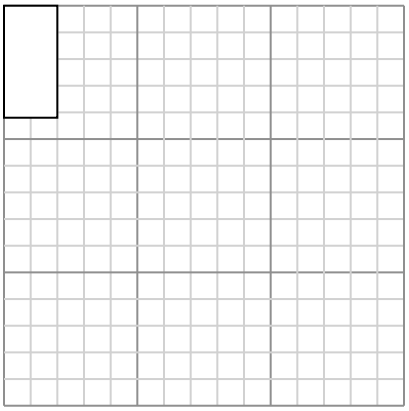

Das Rechteck unten hat die Abmessungen: 2 • 4.2

Create another rectangle that is scaled to 9 times the size of the current rectangle.

2)

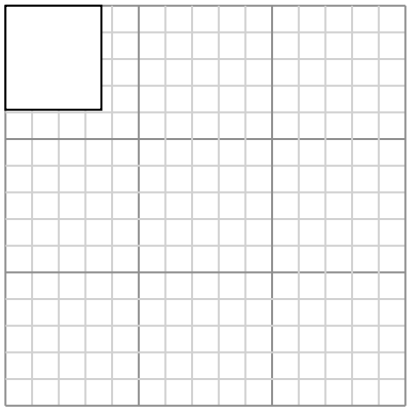

Das Rechteck unten hat die Abmessungen: 3.6 • 3.9

Create another rectangle that is scaled to 9 times the size of the current rectangle.

3)

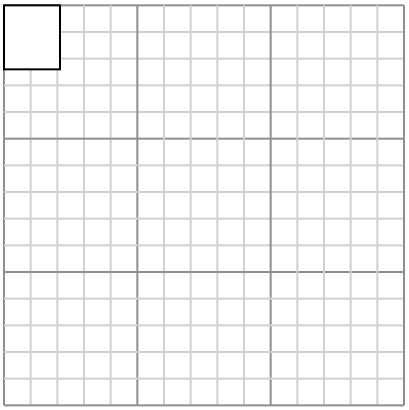

Das Rechteck unten hat die Abmessungen: 2.1 • 2.4

Create another rectangle that is scaled to 16 times the size of the current rectangle.

4)

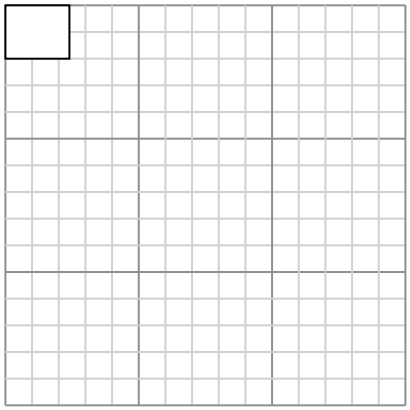

Das Rechteck unten hat die Abmessungen: 2.4 • 2

Create another rectangle that is scaled to 9 times the size of the current rectangle.

5)

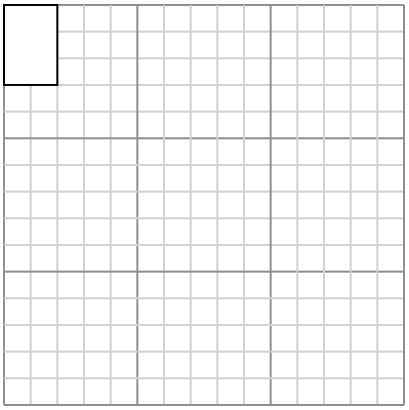

Das Rechteck unten hat die Abmessungen: 2 • 3

Create another rectangle that is scaled to 16 times the size of the current rectangle.

6)

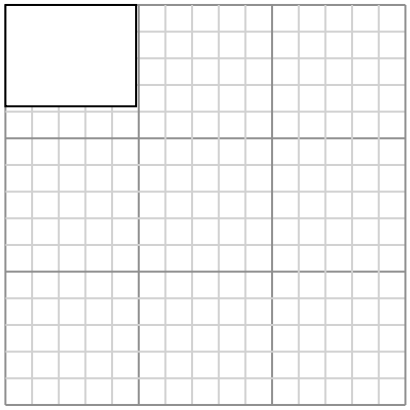

Das Rechteck unten hat die Abmessungen: 4.9 • 3.8

Create another rectangle that is scaled to 9 times the size of the current rectangle.

Antworten

1. _____
2. _____
3. _____
4. _____
5. _____
6. _____

1-6	83	67	50	33	17	0

Skalierte Rechtecke zeichnen

Name: **Lösungsschlüssel**

Zeichnen Sie jedes Rechteck im angezeigten Maßstab und bestimmen Sie die neuen Abmessungen.

1)

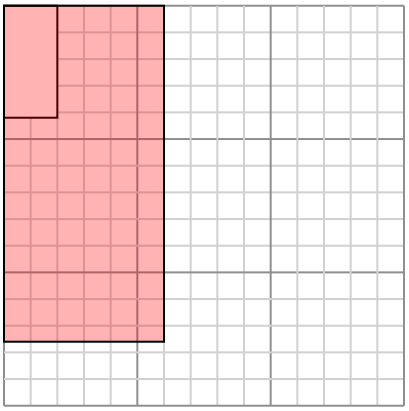

Das Rechteck unten hat die Abmessungen: 2 • 4.2

Create another rectangle that is scaled to 9 times the size of the current rectangle.

2)

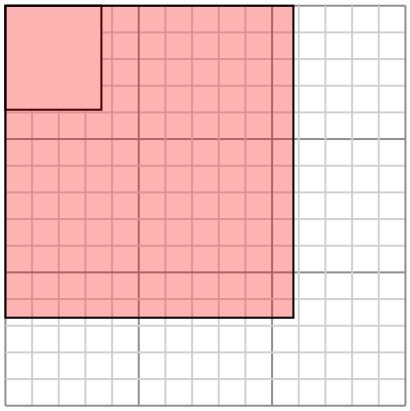

Das Rechteck unten hat die Abmessungen: 3.6 • 3.9

Create another rectangle that is scaled to 9 times the size of the current rectangle.

3)

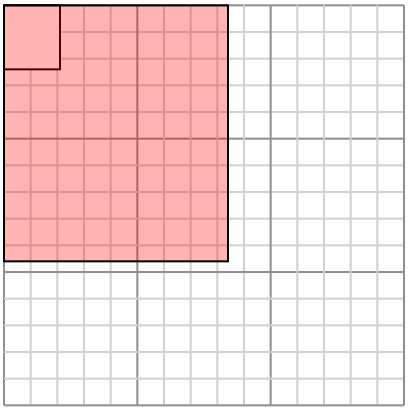

Das Rechteck unten hat die Abmessungen: 2.1 • 2.4

Create another rectangle that is scaled to 16 times the size of the current rectangle.

4)

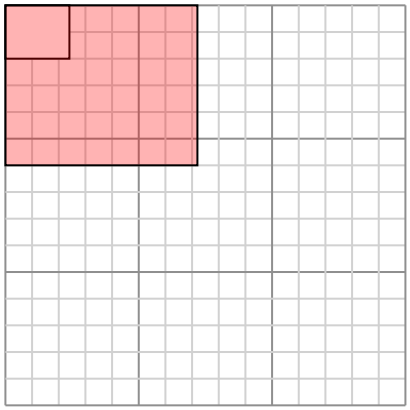

Das Rechteck unten hat die Abmessungen: 2.4 • 2

Create another rectangle that is scaled to 9 times the size of the current rectangle.

5)

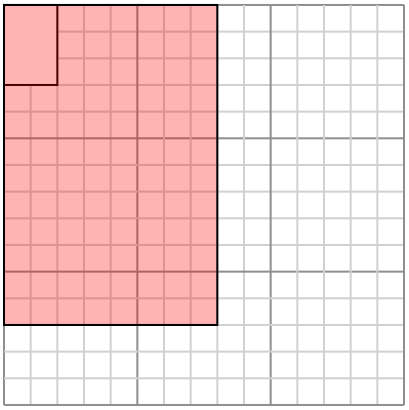

Das Rechteck unten hat die Abmessungen: 2 • 3

Create another rectangle that is scaled to 16 times the size of the current rectangle.

6)

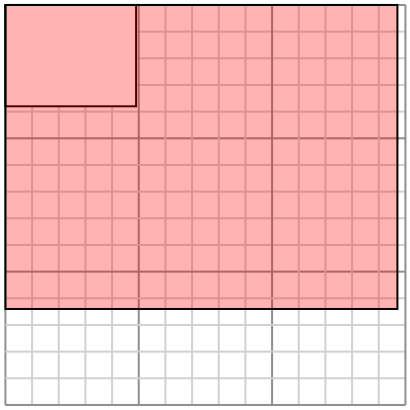

Das Rechteck unten hat die Abmessungen: 4.9 • 3.8

Create another rectangle that is scaled to 9 times the size of the current rectangle.

Antworten

1. 6•12,6
2. 10,8•11,7
3. 8,4•9,6
4. 7,2•6
5. 8•12
6. 14,7•11,4

1-6	83	67	50	33	17	0

Skalierte Rechtecke zeichnen Name:

Zeichnen Sie jedes Rechteck im angezeigten Maßstab und bestimmen Sie die neuen Abmessungen.

1)

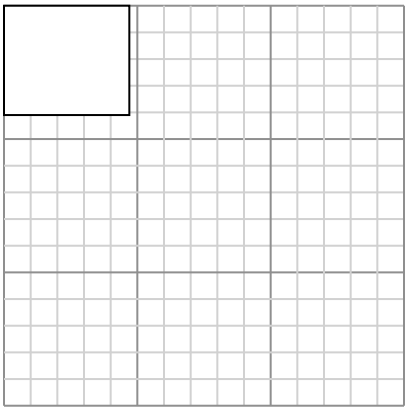

Das Rechteck unten hat die Abmessungen: 4.7 • 4.1

Create another rectangle that is scaled to 9 times the size of the current rectangle.

2)

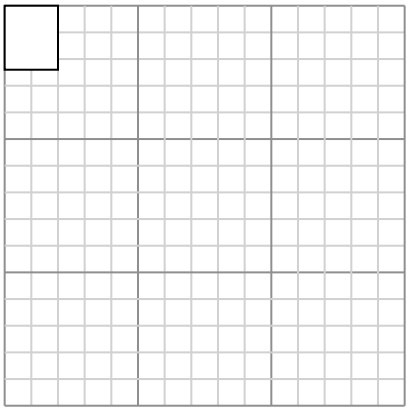

Das Rechteck unten hat die Abmessungen: 2 • 2.4

Create another rectangle that is scaled to 16 times the size of the current rectangle.

3)

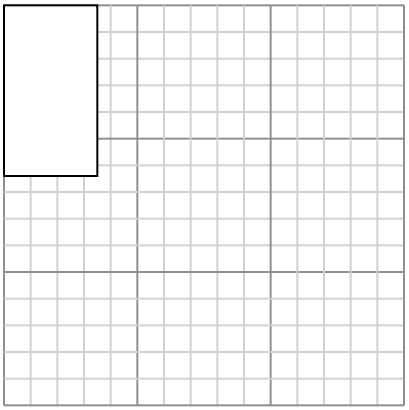

Das Rechteck unten hat die Abmessungen: 3.5 • 6.4

Create another rectangle that is scaled to 4 times the size of the current rectangle.

4)

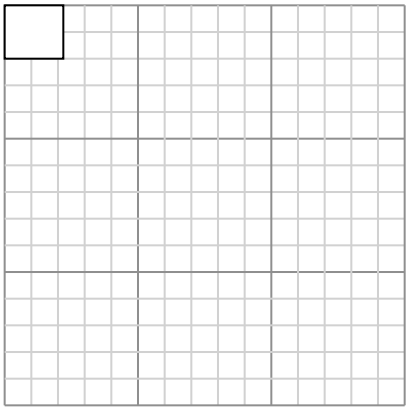

Das Rechteck unten hat die Abmessungen: 2.2 • 2

Create another rectangle that is scaled to 16 times the size of the current rectangle.

5)

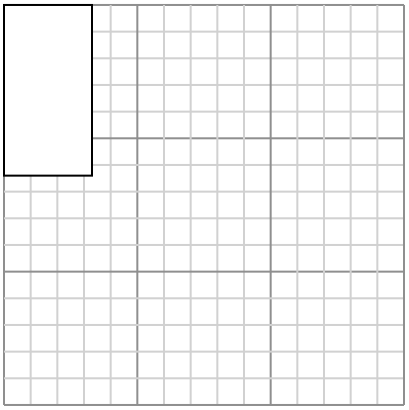

Das Rechteck unten hat die Abmessungen: 3.3 • 6.4

Create another rectangle that is scaled to 4 times the size of the current rectangle.

6)

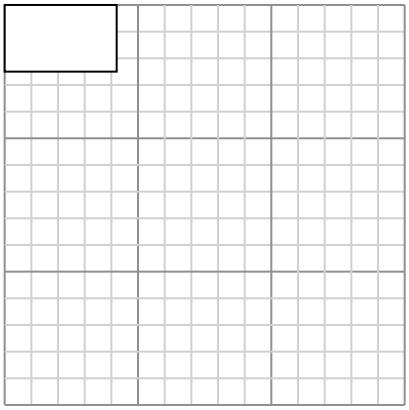

Das Rechteck unten hat die Abmessungen: 4.2 • 2.5

Create another rectangle that is scaled to 9 times the size of the current rectangle.

Antworten

1. _____
2. _____
3. _____
4. _____
5. _____
6. _____

1-6	83	67	50	33	17	0

Skalierte Rechtecke zeichnen

Name: **Lösungsschlüssel**

Zeichnen Sie jedes Rechteck im angezeigten Maßstab und bestimmen Sie die neuen Abmessungen.

1)

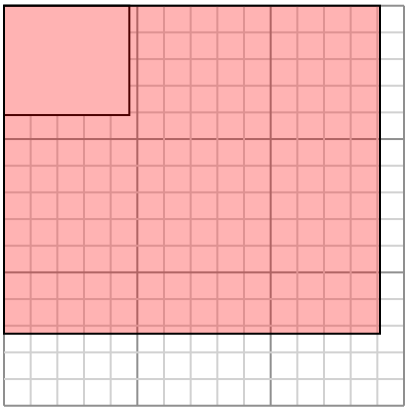

Das Rechteck unten hat die Abmessungen: 4.7 • 4.1

Create another rectangle that is scaled to 9 times the size of the current rectangle.

2)

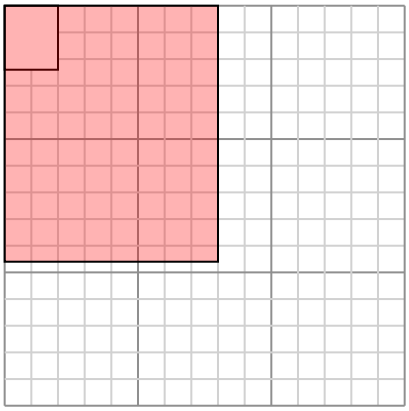

Das Rechteck unten hat die Abmessungen: 2 • 2.4

Create another rectangle that is scaled to 16 times the size of the current rectangle.

3)

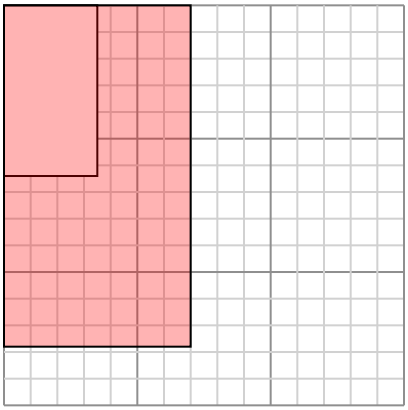

Das Rechteck unten hat die Abmessungen: 3.5 • 6.4

Create another rectangle that is scaled to 4 times the size of the current rectangle.

4)

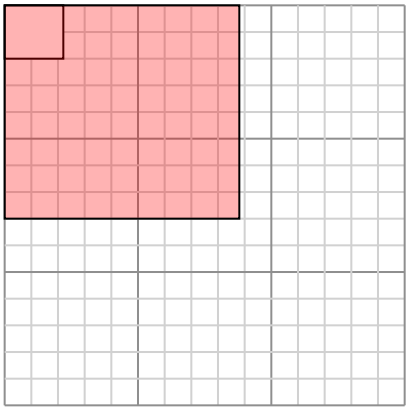

Das Rechteck unten hat die Abmessungen: 2.2 • 2

Create another rectangle that is scaled to 16 times the size of the current rectangle.

5)

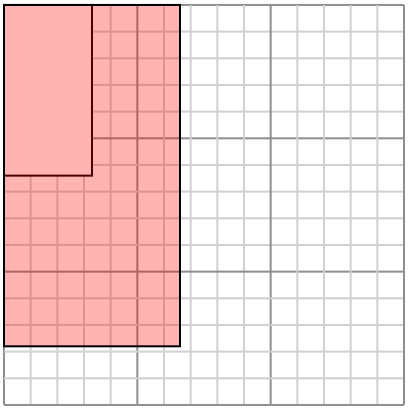

Das Rechteck unten hat die Abmessungen: 3.3 • 6.4

Create another rectangle that is scaled to 4 times the size of the current rectangle.

6)

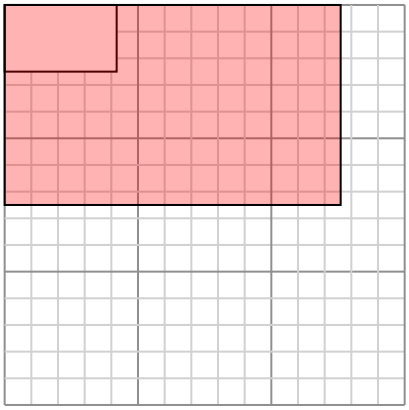

Das Rechteck unten hat die Abmessungen: 4.2 • 2.5

Create another rectangle that is scaled to 9 times the size of the current rectangle.

Antworten

1. **14,1•12,3**
2. **8•9,6**
3. **7•12,8**
4. **8,8•8**
5. **6,6•12,8**
6. **12,6•7,5**

1-6	83	67	50	33	17	0

Skalierte Rechtecke zeichnen Name:

Zeichnen Sie jedes Rechteck im angezeigten Maßstab und bestimmen Sie die neuen Abmessungen.

1)

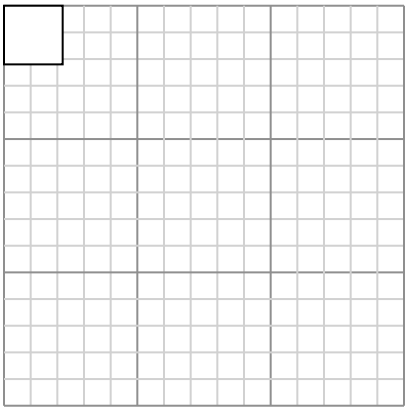

Das Rechteck unten hat die Abmessungen: 2.2 • 2.2

Create another rectangle that is scaled to 16 times the size of the current rectangle.

2)

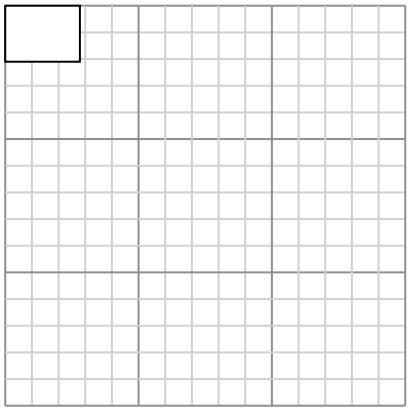

Das Rechteck unten hat die Abmessungen: 2.8 • 2.1

Create another rectangle that is scaled to 16 times the size of the current rectangle.

3)

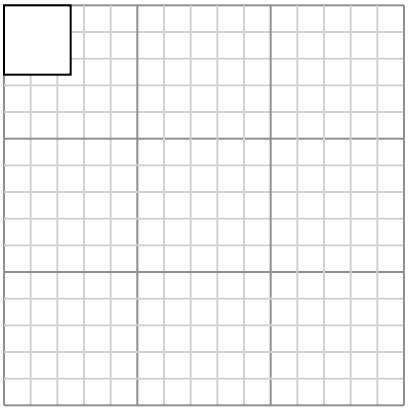

Das Rechteck unten hat die Abmessungen: 2.5 • 2.6

Create another rectangle that is scaled to 16 times the size of the current rectangle.

4)

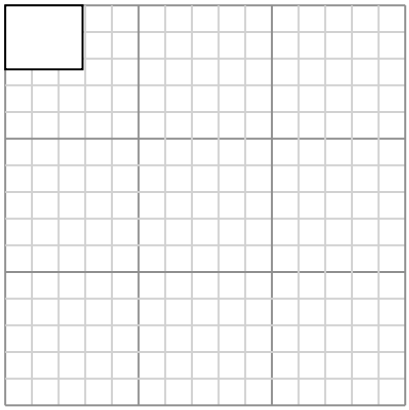

Das Rechteck unten hat die Abmessungen: 2.9 • 2.4

Create another rectangle that is scaled to 4 times the size of the current rectangle.

5)

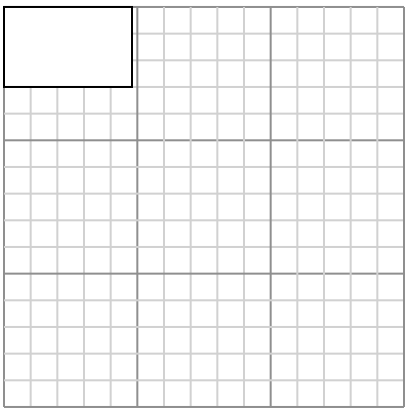

Das Rechteck unten hat die Abmessungen: 4.8 • 3

Create another rectangle that is scaled to 9 times the size of the current rectangle.

6)

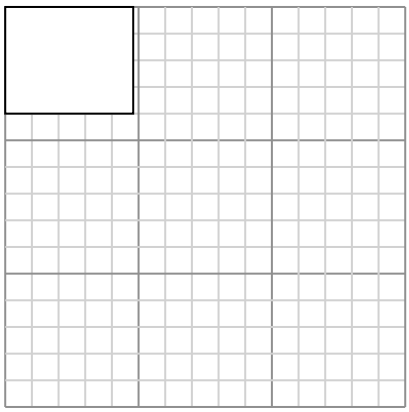

Das Rechteck unten hat die Abmessungen: 4.8 • 4

Create another rectangle that is scaled to 9 times the size of the current rectangle.

Antworten

1. _____
2. _____
3. _____
4. _____
5. _____
6. _____

1-6	83	67	50	33	17	0

Skalierte Rechtecke zeichnen Name: **Lösungsschlüssel**

Zeichnen Sie jedes Rechteck im angezeigten Maßstab und bestimmen Sie die neuen Abmessungen.

1)

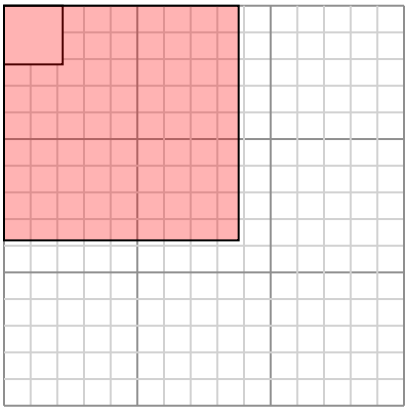

Das Rechteck unten hat die Abmessungen: 2.2 • 2.2

Create another rectangle that is scaled to 16 times the size of the current rectangle.

2)

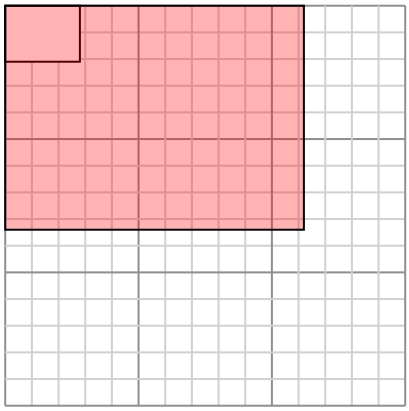

Das Rechteck unten hat die Abmessungen: 2.8 • 2.1

Create another rectangle that is scaled to 16 times the size of the current rectangle.

3)

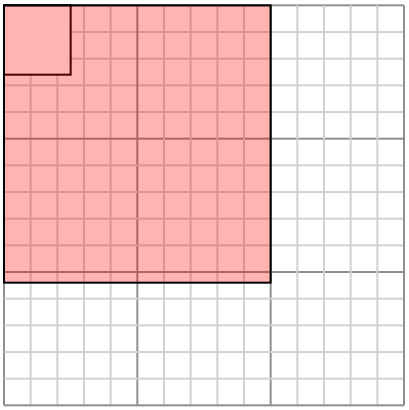

Das Rechteck unten hat die Abmessungen: 2.5 • 2.6

Create another rectangle that is scaled to 16 times the size of the current rectangle.

4)

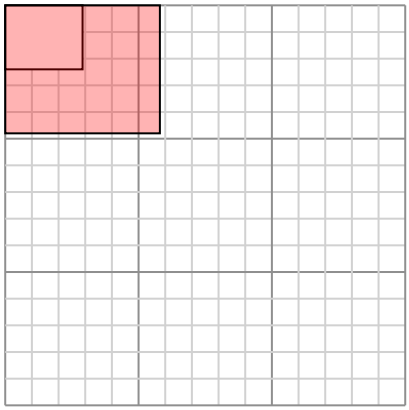

Das Rechteck unten hat die Abmessungen: 2.9 • 2.4

Create another rectangle that is scaled to 4 times the size of the current rectangle.

5)

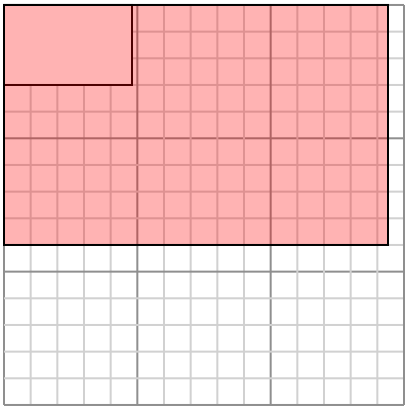

Das Rechteck unten hat die Abmessungen: 4.8 • 3

Create another rectangle that is scaled to 9 times the size of the current rectangle.

6)

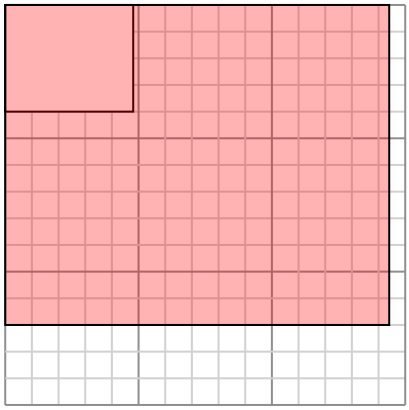

Das Rechteck unten hat die Abmessungen: 4.8 • 4

Create another rectangle that is scaled to 9 times the size of the current rectangle.

Antworten

1. **8,8•8,8**
2. **11,2•8,4**
3. **10•10,4**
4. **5,8•4,8**
5. **14,4•9**
6. **14,4•12**

1-6	83	67	50	33	17	0

Skalierte Rechtecke zeichnen Name:

Zeichnen Sie jedes Rechteck im angezeigten Maßstab und bestimmen Sie die neuen Abmessungen.

1)

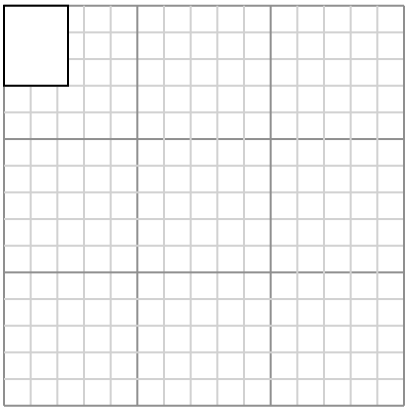

Das Rechteck unten hat die Abmessungen: 2.4 • 3

Create another rectangle that is scaled to 16 times the size of the current rectangle.

2)

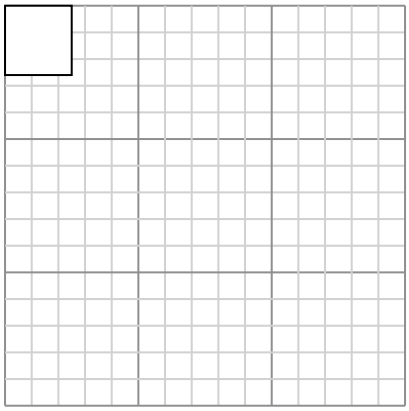

Das Rechteck unten hat die Abmessungen: 2.5 • 2.6

Create another rectangle that is scaled to 16 times the size of the current rectangle.

3)

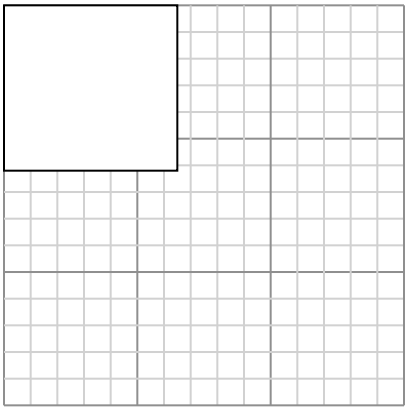

Das Rechteck unten hat die Abmessungen: 6.5 • 6.2

Create another rectangle that is scaled to 4 times the size of the current rectangle.

4)

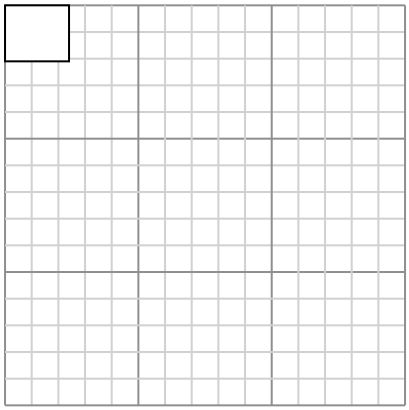

Das Rechteck unten hat die Abmessungen: 2.4 • 2.1

Create another rectangle that is scaled to 16 times the size of the current rectangle.

5)

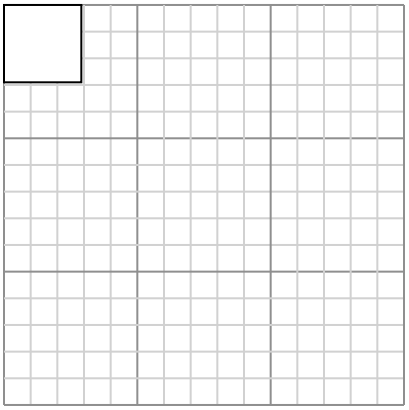

Das Rechteck unten hat die Abmessungen: 2.9 • 2.9

Create another rectangle that is scaled to 16 times the size of the current rectangle.

6)

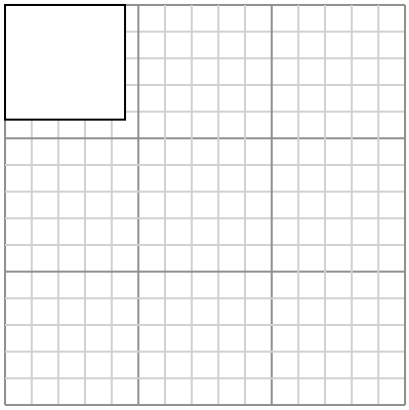

Das Rechteck unten hat die Abmessungen: 4.5 • 4.3

Create another rectangle that is scaled to 9 times the size of the current rectangle.

Antworten

1. _____
2. _____
3. _____
4. _____
5. _____
6. _____

1-6	83	67	50	33	17	0

Skalierte Rechtecke zeichnen

Name: **Lösungsschlüssel**

Zeichnen Sie jedes Rechteck im angezeigten Maßstab und bestimmen Sie die neuen Abmessungen.

1)

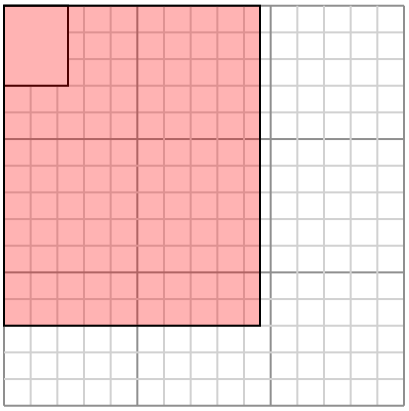

Das Rechteck unten hat die Abmessungen: 2.4 • 3

Create another rectangle that is scaled to 16 times the size of the current rectangle.

2)

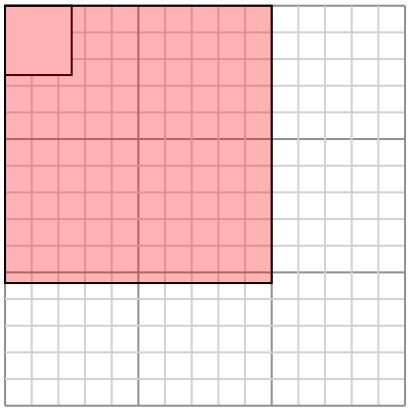

Das Rechteck unten hat die Abmessungen: 2.5 • 2.6

Create another rectangle that is scaled to 16 times the size of the current rectangle.

3)

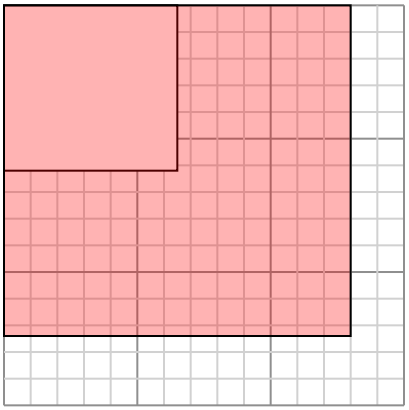

Das Rechteck unten hat die Abmessungen: 6.5 • 6.2

Create another rectangle that is scaled to 4 times the size of the current rectangle.

4)

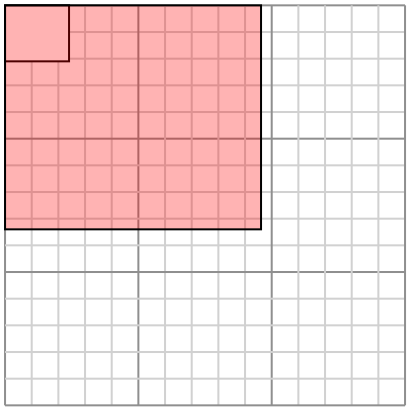

Das Rechteck unten hat die Abmessungen: 2.4 • 2.1

Create another rectangle that is scaled to 16 times the size of the current rectangle.

5)

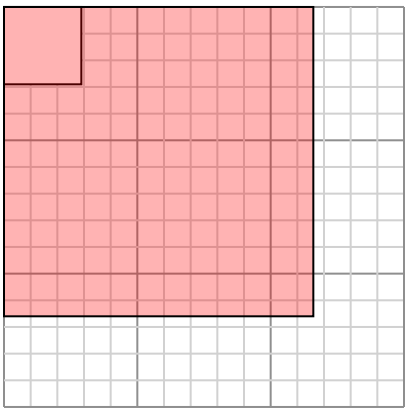

Das Rechteck unten hat die Abmessungen: 2.9 • 2.9

Create another rectangle that is scaled to 16 times the size of the current rectangle.

6)

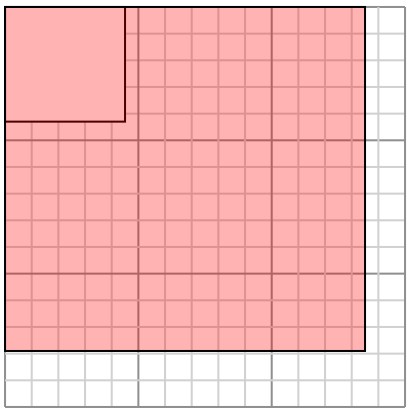

Das Rechteck unten hat die Abmessungen: 4.5 • 4.3

Create another rectangle that is scaled to 9 times the size of the current rectangle.

Antworten

1. **9,6•12**
2. **10•10,4**
3. **13•12,4**
4. **9,6•8,4**
5. **11,6•11,6**
6. **13,5•12,9**

1-6	83	67	50	33	17	0

Skalierte Rechtecke zeichnen Name:

Zeichnen Sie jedes Rechteck im angezeigten Maßstab und bestimmen Sie die neuen Abmessungen.

1)

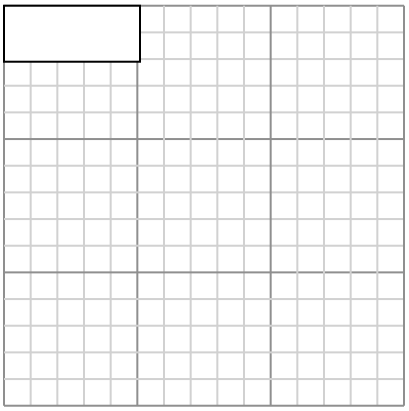

Das Rechteck unten hat die Abmessungen: 5.1 • 2.1

Create another rectangle that is scaled to 4 times the size of the current rectangle.

2)

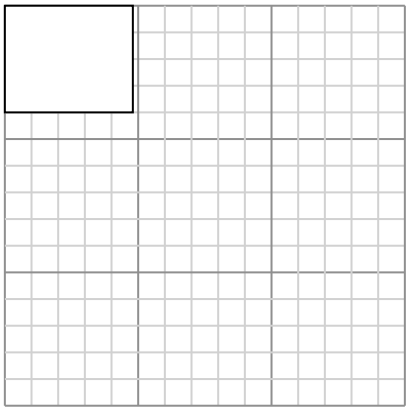

Das Rechteck unten hat die Abmessungen: 4.8 • 4

Create another rectangle that is scaled to 9 times the size of the current rectangle.

3)

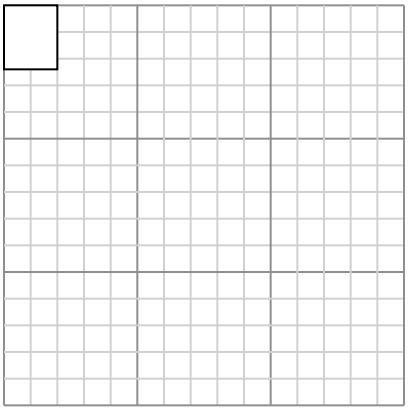

Das Rechteck unten hat die Abmessungen: 2 • 2.4

Create another rectangle that is scaled to 4 times the size of the current rectangle.

4)

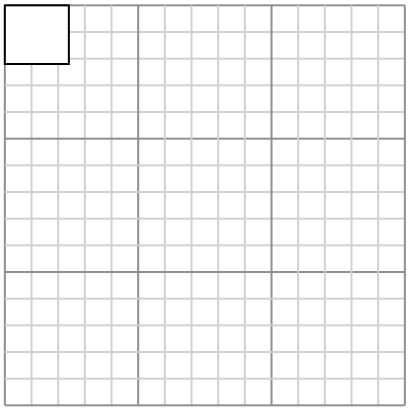

Das Rechteck unten hat die Abmessungen: 2.4 • 2.2

Create another rectangle that is scaled to 16 times the size of the current rectangle.

5)

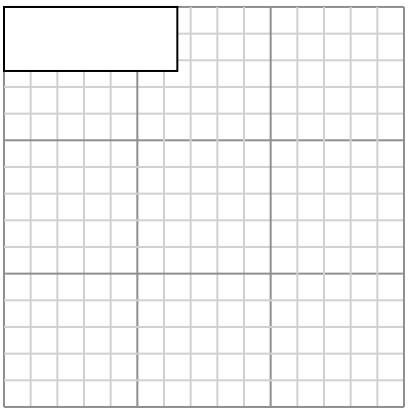

Das Rechteck unten hat die Abmessungen: 6.5 • 2.4

Create another rectangle that is scaled to 4 times the size of the current rectangle.

6)

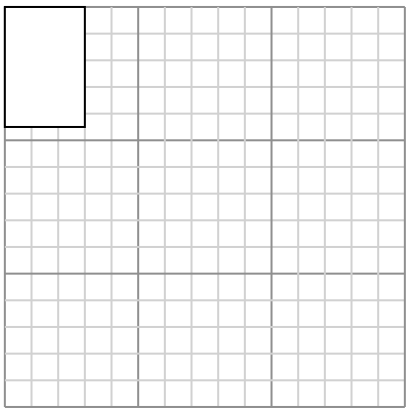

Das Rechteck unten hat die Abmessungen: 3 • 4.5

Create another rectangle that is scaled to 9 times the size of the current rectangle.

Antworten

1. _____
2. _____
3. _____
4. _____
5. _____
6. _____

1-6	83	67	50	33	17	0

Skalierte Rechtecke zeichnen

Name: **Lösungsschlüssel**

Zeichnen Sie jedes Rechteck im angezeigten Maßstab und bestimmen Sie die neuen Abmessungen.

1)

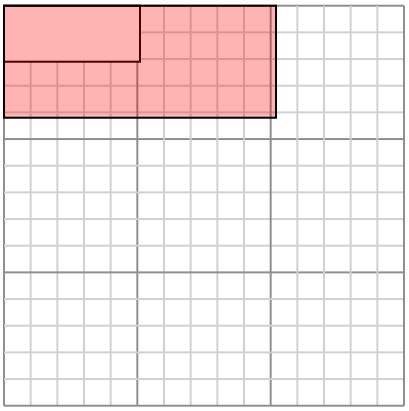

Das Rechteck unten hat die Abmessungen: 5.1 • 2.1

Create another rectangle that is scaled to 4 times the size of the current rectangle.

2)

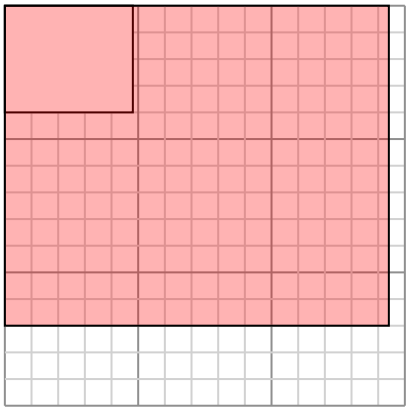

Das Rechteck unten hat die Abmessungen: 4.8 • 4

Create another rectangle that is scaled to 9 times the size of the current rectangle.

3)

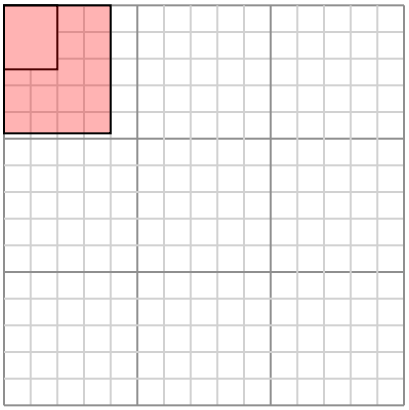

Das Rechteck unten hat die Abmessungen: 2 • 2.4

Create another rectangle that is scaled to 4 times the size of the current rectangle.

4)

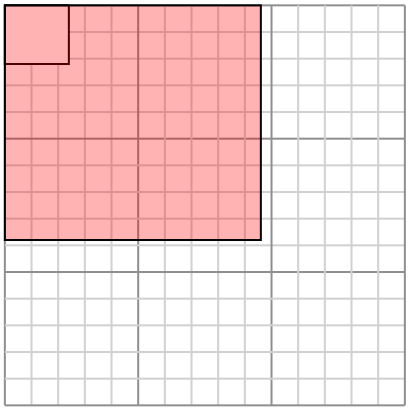

Das Rechteck unten hat die Abmessungen: 2.4 • 2.2

Create another rectangle that is scaled to 16 times the size of the current rectangle.

5)

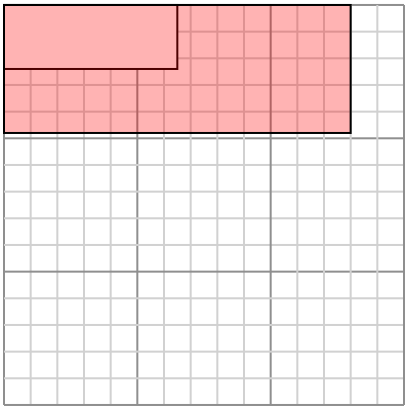

Das Rechteck unten hat die Abmessungen: 6.5 • 2.4

Create another rectangle that is scaled to 4 times the size of the current rectangle.

6)

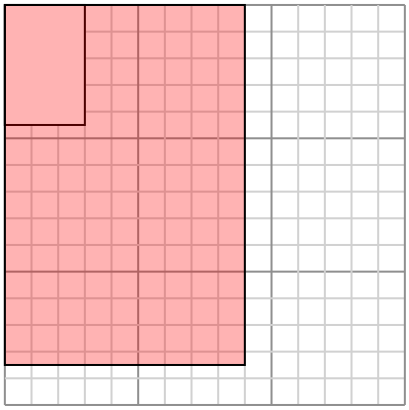

Das Rechteck unten hat die Abmessungen: 3 • 4.5

Create another rectangle that is scaled to 9 times the size of the current rectangle.

Antworten

1. **10,2•4,2**
2. **14,4•12**
3. **4•4,8**
4. **9,6•8,8**
5. **13•4,8**
6. **9•13,5**

1-6	83	67	50	33	17	0

Skalierte Rechtecke zeichnen Name:

Zeichnen Sie jedes Rechteck im angezeigten Maßstab und bestimmen Sie die neuen Abmessungen.

1)

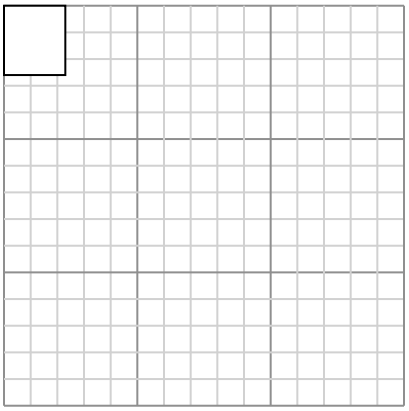

Das Rechteck unten hat die Abmessungen: 2.3 • 2.6

Create another rectangle that is scaled to 16 times the size of the current rectangle.

2)

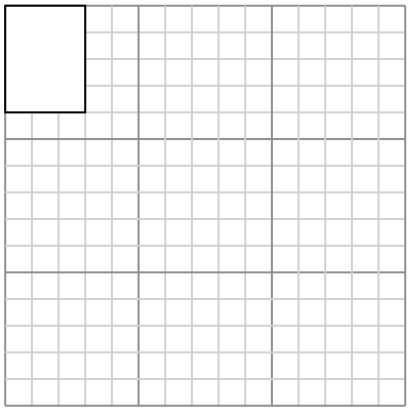

Das Rechteck unten hat die Abmessungen: 3 • 4

Create another rectangle that is scaled to 9 times the size of the current rectangle.

3)

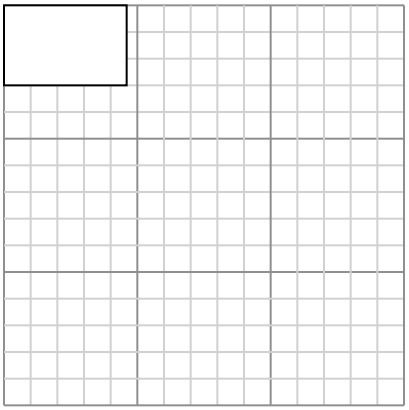

Das Rechteck unten hat die Abmessungen: 4.6 • 3

Create another rectangle that is scaled to 9 times the size of the current rectangle.

4)

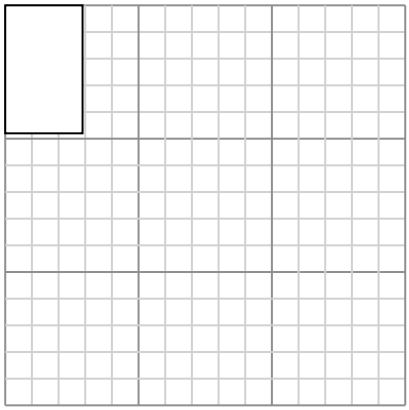

Das Rechteck unten hat die Abmessungen: 2.9 • 4.8

Create another rectangle that is scaled to 9 times the size of the current rectangle.

5)

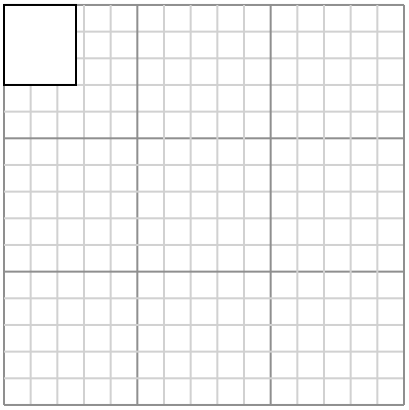

Das Rechteck unten hat die Abmessungen: 2.7 • 3

Create another rectangle that is scaled to 16 times the size of the current rectangle.

6)

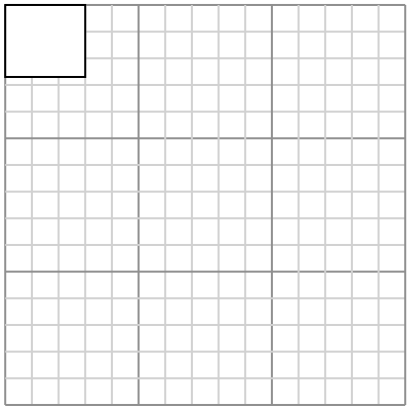

Das Rechteck unten hat die Abmessungen: 3 • 2.7

Create another rectangle that is scaled to 16 times the size of the current rectangle.

Antworten

1. _____
2. _____
3. _____
4. _____
5. _____
6. _____

1-6	83	67	50	33	17	0

Skalierte Rechtecke zeichnen

Name: **Lösungsschlüssel**

Zeichnen Sie jedes Rechteck im angezeigten Maßstab und bestimmen Sie die neuen Abmessungen.

1)

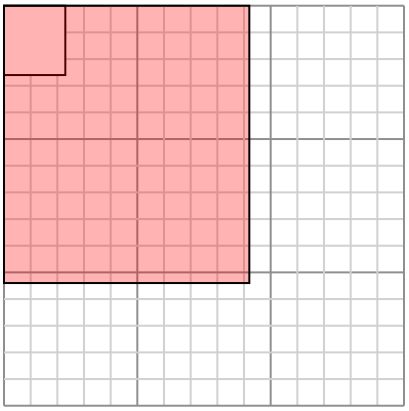

Das Rechteck unten hat die Abmessungen: 2.3 • 2.6

Create another rectangle that is scaled to 16 times the size of the current rectangle.

2)

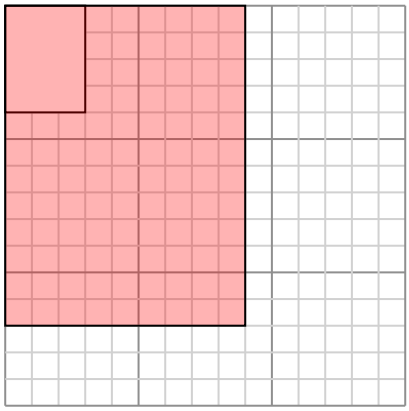

Das Rechteck unten hat die Abmessungen: 3 • 4

Create another rectangle that is scaled to 9 times the size of the current rectangle.

3)

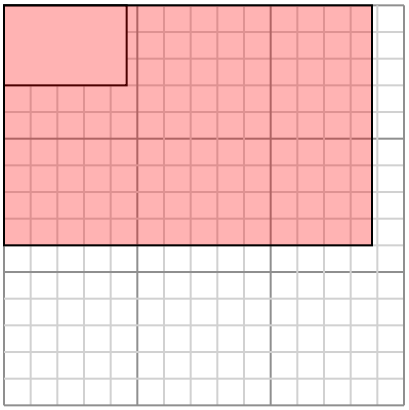

Das Rechteck unten hat die Abmessungen: 4.6 • 3

Create another rectangle that is scaled to 9 times the size of the current rectangle.

4)

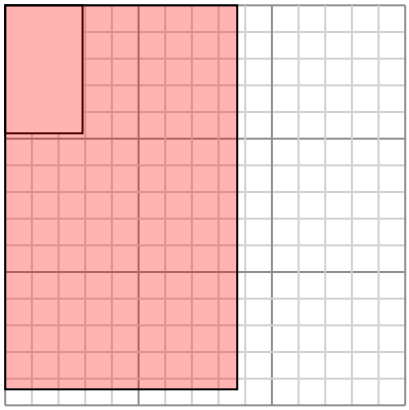

Das Rechteck unten hat die Abmessungen: 2.9 • 4.8

Create another rectangle that is scaled to 9 times the size of the current rectangle.

5)

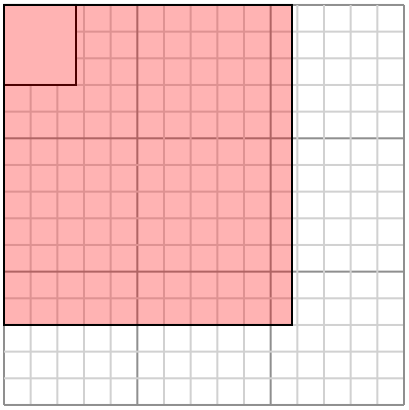

Das Rechteck unten hat die Abmessungen: 2.7 • 3

Create another rectangle that is scaled to 16 times the size of the current rectangle.

6)

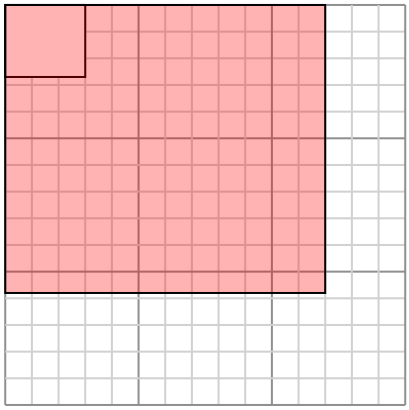

Das Rechteck unten hat die Abmessungen: 3 • 2.7

Create another rectangle that is scaled to 16 times the size of the current rectangle.

Antworten

1. **9,2•10,4**
2. **9•12**
3. **13,8•9**
4. **8,7•14,4**
5. **10,8•12**
6. **12•10,8**

1-6	83	67	50	33	17	0

Skalierte Rechtecke zeichnen Name:

Zeichnen Sie jedes Rechteck im angezeigten Maßstab und bestimmen Sie die neuen Abmessungen.

1)

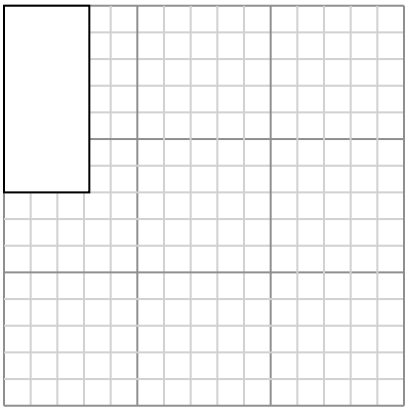

Das Rechteck unten hat die Abmessungen: 3.2 • 7

Create another rectangle that is scaled to 4 times the size of the current rectangle.

2)

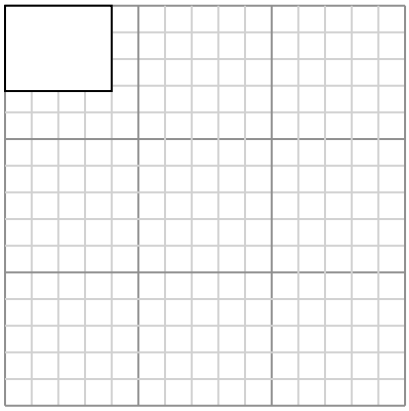

Das Rechteck unten hat die Abmessungen: 4 • 3.2

Create another rectangle that is scaled to 9 times the size of the current rectangle.

3)

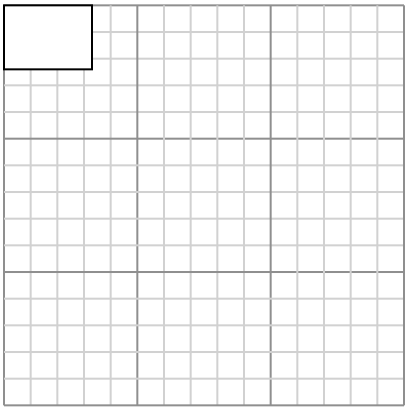

Das Rechteck unten hat die Abmessungen: 3.3 • 2.4

Create another rectangle that is scaled to 9 times the size of the current rectangle.

4)

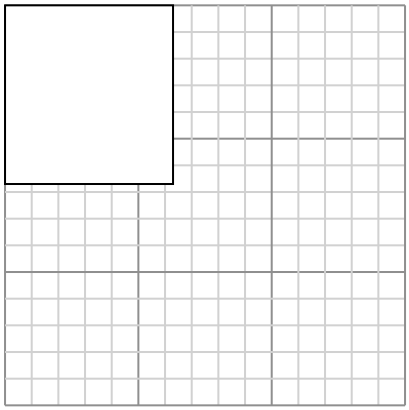

Das Rechteck unten hat die Abmessungen: 6.3 • 6.7

Create another rectangle that is scaled to 4 times the size of the current rectangle.

5)

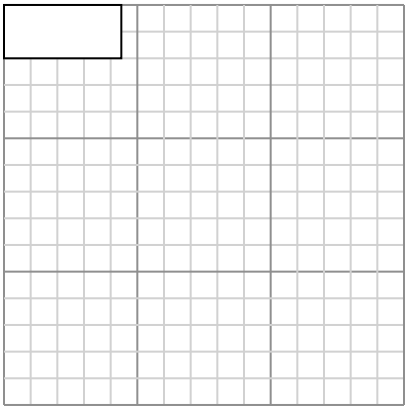

Das Rechteck unten hat die Abmessungen: 4.4 • 2

Create another rectangle that is scaled to 9 times the size of the current rectangle.

6)

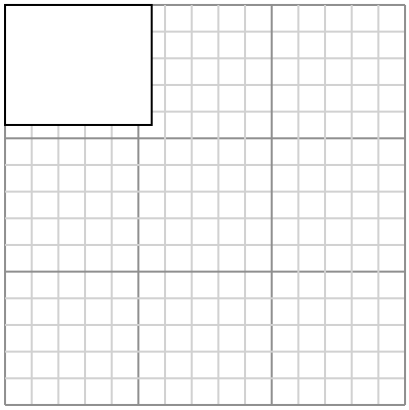

Das Rechteck unten hat die Abmessungen: 5.5 • 4.5

Create another rectangle that is scaled to 4 times the size of the current rectangle.

Antworten

1. _____
2. _____
3. _____
4. _____
5. _____
6. _____

1-6	83	67	50	33	17	0

Zeichnen Sie jedes Rechteck im angezeigten Maßstab und bestimmen Sie die neuen Abmessungen.

1)

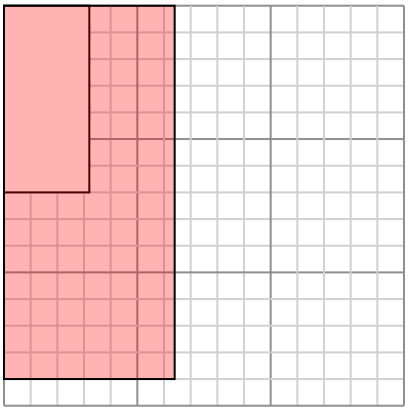

Das Rechteck unten hat die Abmessungen: 3.2 • 7

Create another rectangle that is scaled to 4 times the size of the current rectangle.

2)

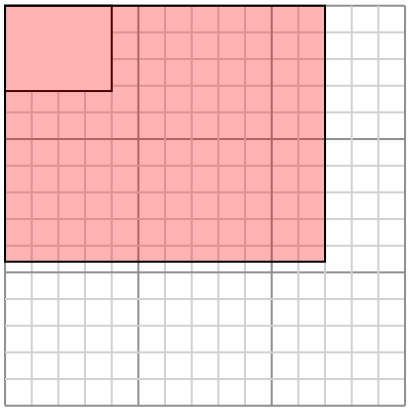

Das Rechteck unten hat die Abmessungen: 4 • 3.2

Create another rectangle that is scaled to 9 times the size of the current rectangle.

3)

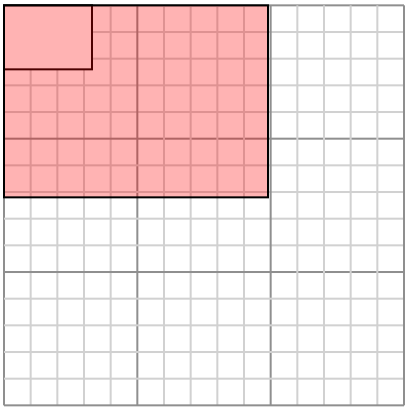

Das Rechteck unten hat die Abmessungen: 3.3 • 2.4

Create another rectangle that is scaled to 9 times the size of the current rectangle.

4)

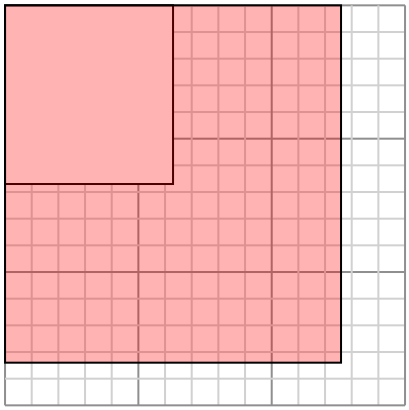

Das Rechteck unten hat die Abmessungen: 6.3 • 6.7

Create another rectangle that is scaled to 4 times the size of the current rectangle.

5)

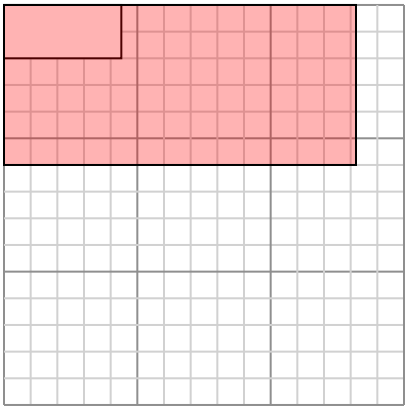

Das Rechteck unten hat die Abmessungen: 4.4 • 2

Create another rectangle that is scaled to 9 times the size of the current rectangle.

6)

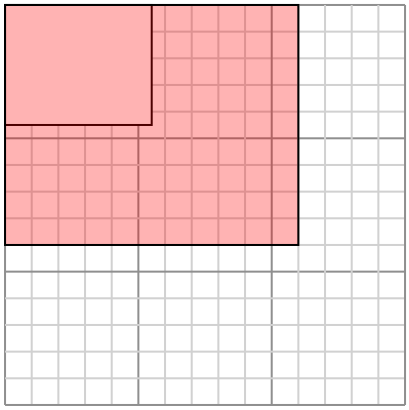

Das Rechteck unten hat die Abmessungen: 5.5 • 4.5

Create another rectangle that is scaled to 4 times the size of the current rectangle.

Antworten

1. **6,4•14**
2. **12•9,6**
3. **9,9•7,2**
4. **12,6•13,4**
5. **13,2•6**
6. **11•9**

1-6	83	67	50	33	17	0

Skalierte Rechtecke zeichnen Name:

Zeichnen Sie jedes Rechteck im angezeigten Maßstab und bestimmen Sie die neuen Abmessungen.

1)

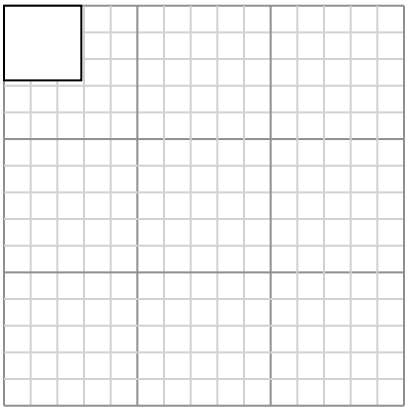

Das Rechteck unten hat die Abmessungen: 2.9 • 2.8

Create another rectangle that is scaled to 16 times the size of the current rectangle.

2)

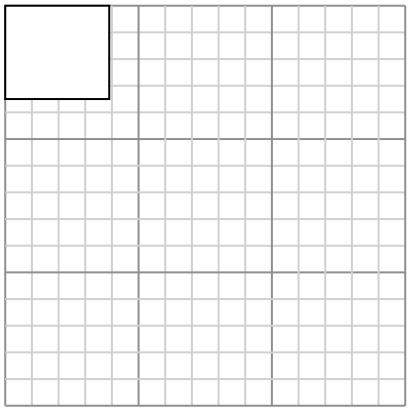

Das Rechteck unten hat die Abmessungen: 3.9 • 3.5

Create another rectangle that is scaled to 9 times the size of the current rectangle.

3)

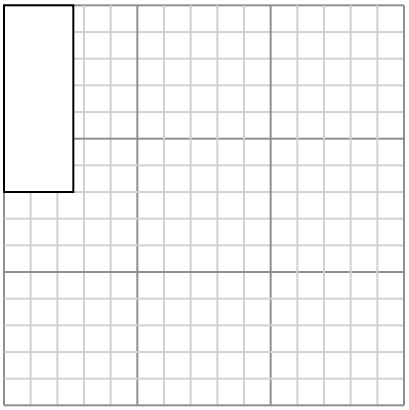

Das Rechteck unten hat die Abmessungen: 2.6 • 7

Create another rectangle that is scaled to 4 times the size of the current rectangle.

4)

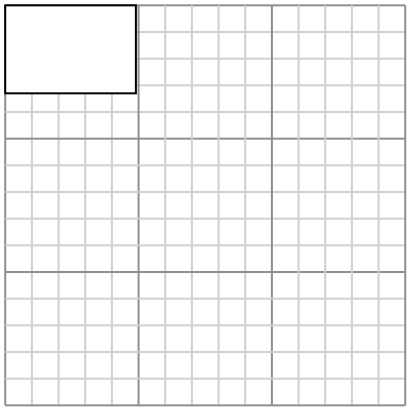

Das Rechteck unten hat die Abmessungen: 4.9 • 3.3

Create another rectangle that is scaled to 4 times the size of the current rectangle.

5)

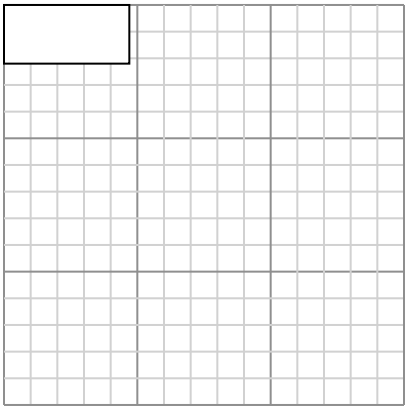

Das Rechteck unten hat die Abmessungen: 4.7 • 2.2

Create another rectangle that is scaled to 9 times the size of the current rectangle.

6)

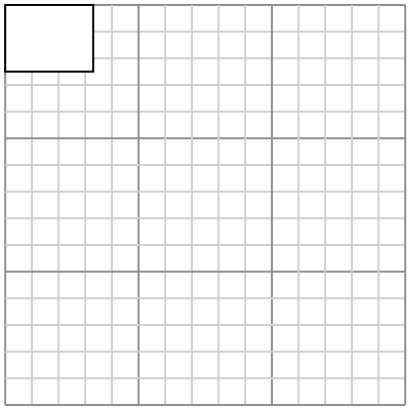

Das Rechteck unten hat die Abmessungen: 3.3 • 2.5

Create another rectangle that is scaled to 9 times the size of the current rectangle.

Antworten

1. _____
2. _____
3. _____
4. _____
5. _____
6. _____

1-6	83	67	50	33	17	0

Skalierte Rechtecke zeichnen

Name: **Lösungsschlüssel**

Zeichnen Sie jedes Rechteck im angezeigten Maßstab und bestimmen Sie die neuen Abmessungen.

1)

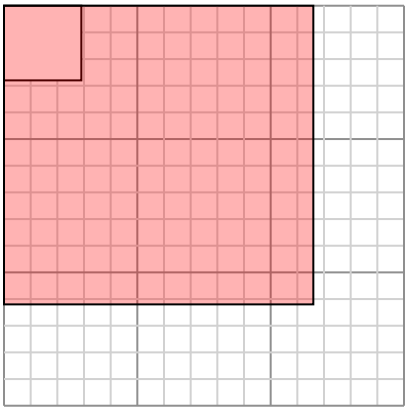

Das Rechteck unten hat die Abmessungen: 2.9 • 2.8

Create another rectangle that is scaled to 16 times the size of the current rectangle.

2)

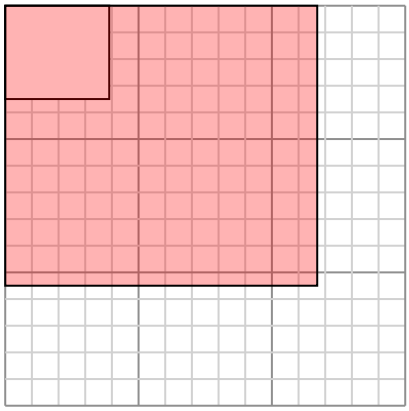

Das Rechteck unten hat die Abmessungen: 3.9 • 3.5

Create another rectangle that is scaled to 9 times the size of the current rectangle.

3)

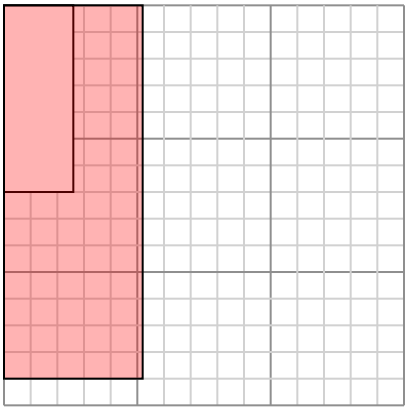

Das Rechteck unten hat die Abmessungen: 2.6 • 7

Create another rectangle that is scaled to 4 times the size of the current rectangle.

4)

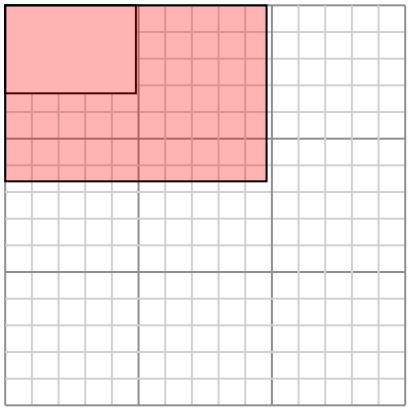

Das Rechteck unten hat die Abmessungen: 4.9 • 3.3

Create another rectangle that is scaled to 4 times the size of the current rectangle.

5)

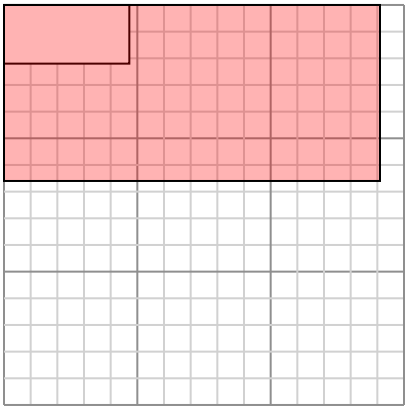

Das Rechteck unten hat die Abmessungen: 4.7 • 2.2

Create another rectangle that is scaled to 9 times the size of the current rectangle.

6)

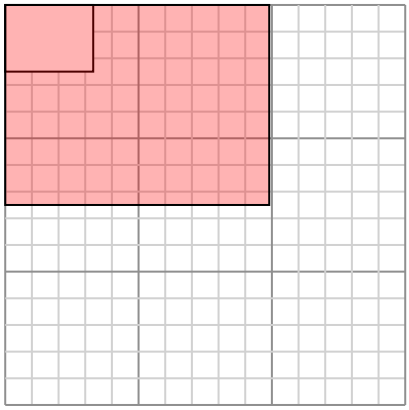

Das Rechteck unten hat die Abmessungen: 3.3 • 2.5

Create another rectangle that is scaled to 9 times the size of the current rectangle.

Antworten

1. **11,6•11,2**
2. **11,7•10,5**
3. **5,2•14**
4. **9,8•6,6**
5. **14,1•6,6**
6. **9,9•7,5**

1-6	83	67	50	33	17	0