Skalierte Rechtecke zeichnen Name:

**Zeichnen Sie jedes Rechteck im angezeigten Maßstab und bestimmen Sie die neuen Abmessungen.**

**1)**

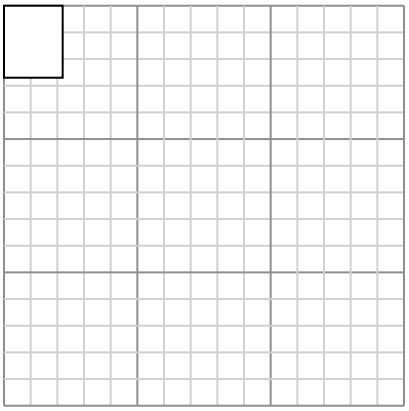

Das Rechteck unten hat die Abmessungen: 2.2 • 2.7

Create another rectangle that is scaled to 16 times the size of the current rectangle.

**2)**

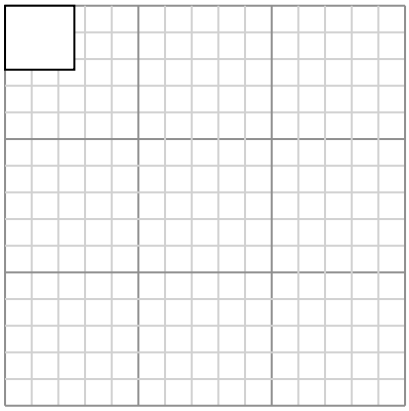

Das Rechteck unten hat die Abmessungen: 2.6 • 2.4

Create another rectangle that is scaled to 16 times the size of the current rectangle.

**3)**

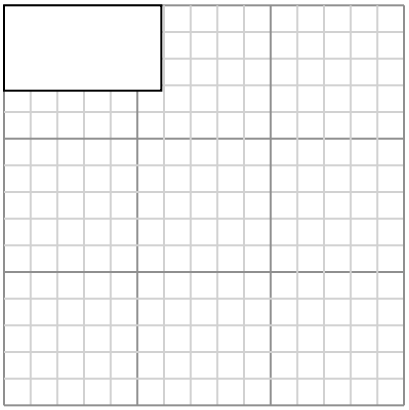

Das Rechteck unten hat die Abmessungen: 5.9 • 3.2

Create another rectangle that is scaled to 4 times the size of the current rectangle.

**4)**

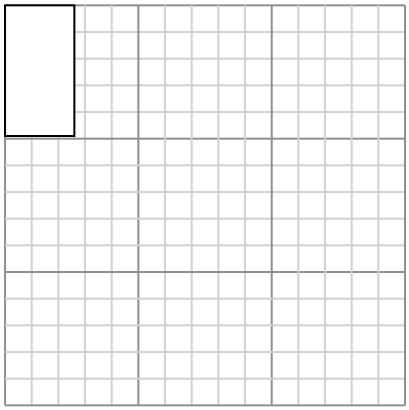

Das Rechteck unten hat die Abmessungen: 2.6 • 4.9

Create another rectangle that is scaled to 9 times the size of the current rectangle.

**5)**

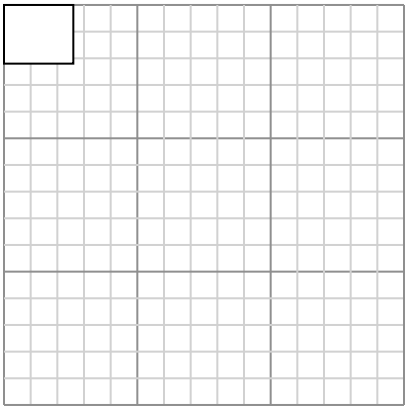

Das Rechteck unten hat die Abmessungen: 2.6 • 2.2

Create another rectangle that is scaled to 16 times the size of the current rectangle.

**6)**

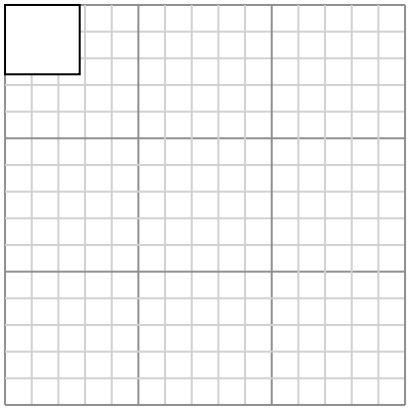

Das Rechteck unten hat die Abmessungen: 2.8 • 2.6

Create another rectangle that is scaled to 16 times the size of the current rectangle.

**Antworten**

1. _____
2. _____
3. _____
4. _____
5. _____
6. _____



| 1-6 | 83 | 67 | 50 | 33 | 17 | 0 |
|---|---|---|---|---|---|---|

Skalierte Rechtecke zeichnen Name: **Lösungsschlüssel**

**Zeichnen Sie jedes Rechteck im angezeigten Maßstab und bestimmen Sie die neuen Abmessungen.**

**1)**

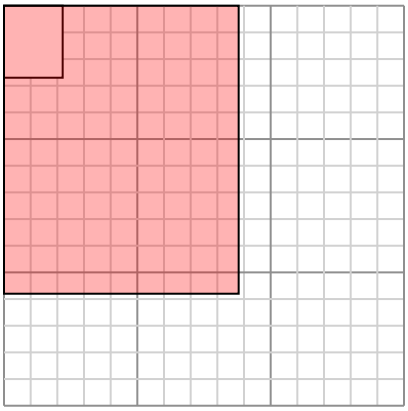

Das Rechteck unten hat die Abmessungen: 2.2 • 2.7

Create another rectangle that is scaled to 16 times the size of the current rectangle.

**2)**

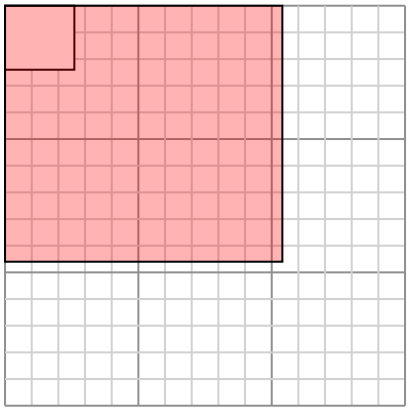

Das Rechteck unten hat die Abmessungen: 2.6 • 2.4

Create another rectangle that is scaled to 16 times the size of the current rectangle.

**3)**

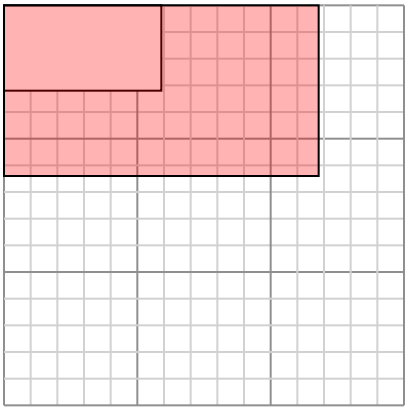

Das Rechteck unten hat die Abmessungen: 5.9 • 3.2

Create another rectangle that is scaled to 4 times the size of the current rectangle.

**4)**

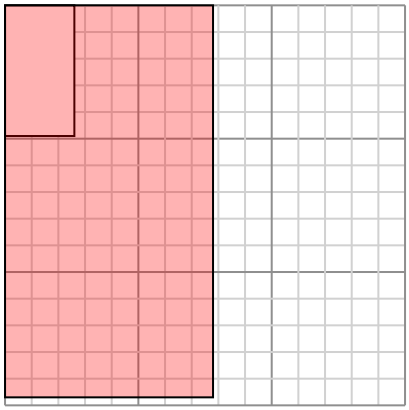

Das Rechteck unten hat die Abmessungen: 2.6 • 4.9

Create another rectangle that is scaled to 9 times the size of the current rectangle.

**5)**

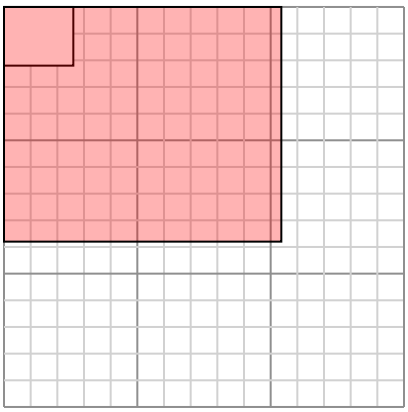

Das Rechteck unten hat die Abmessungen: 2.6 • 2.2

Create another rectangle that is scaled to 16 times the size of the current rectangle.

**6)**

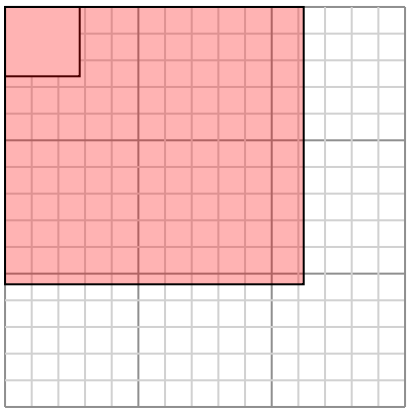

Das Rechteck unten hat die Abmessungen: 2.8 • 2.6

Create another rectangle that is scaled to 16 times the size of the current rectangle.

**Antworten**

1. **8,8•10,8**
2. **10,4•9,6**
3. **11,8•6,4**
4. **7,8•14,7**
5. **10,4•8,8**
6. **11,2•10,4**



| 1-6 | 83 | 67 | 50 | 33 | 17 | 0 |
|---|---|---|---|---|---|---|