Visuelle Division Name:

Verwende die Beispiele mit den Figuren im Feld zur Beantwortung der Fragen.

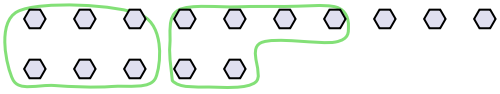

Bsp) Es gibt 15 Figuren unten.Wie viele Gruppen mit 6 kannst du daraus machen?Wie viele Figuren wirst du übrig haben?

1)

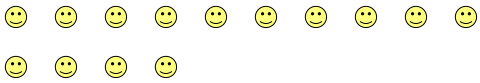

Es gibt 14 Figuren unten.Wie viele Gruppen mit 6 kannst du daraus machen?Wie viele Figuren wirst du übrig haben?

2)

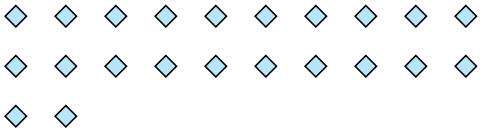

Es gibt 22 Figuren unten.Wie viele Gruppen mit 7 kannst du daraus machen?Wie viele Figuren wirst du übrig haben?

3)

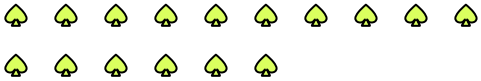

Es gibt 16 Figuren unten.Wie viele Gruppen mit 4 kannst du daraus machen?Wie viele Figuren wirst du übrig haben?

4)

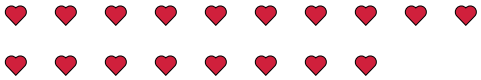

Es gibt 18 Figuren unten.Wie viele Gruppen mit 8 kannst du daraus machen?Wie viele Figuren wirst du übrig haben?

5)

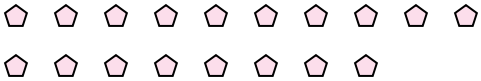

Es gibt 18 Figuren unten.Wie viele Gruppen mit 4 kannst du daraus machen?Wie viele Figuren wirst du übrig haben?

6)

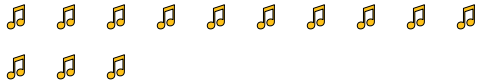

Es gibt 13 Figuren unten.Wie viele Gruppen mit 6 kannst du daraus machen?Wie viele Figuren wirst du übrig haben?

7)

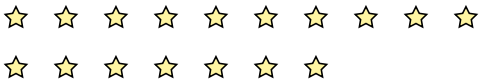

Es gibt 17 Figuren unten.Wie viele Gruppen mit 5 kannst du daraus machen?Wie viele Figuren wirst du übrig haben?

8)

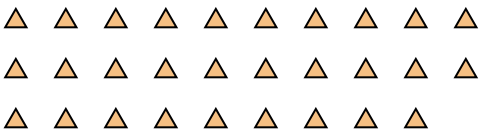

Es gibt 29 Figuren unten.Wie viele Gruppen mit 9 kannst du daraus machen?Wie viele Figuren wirst du übrig haben?

9)

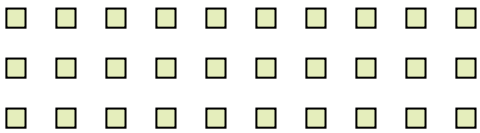

Es gibt 30 Figuren unten.Wie viele Gruppen mit 8 kannst du daraus machen?Wie viele Figuren wirst du übrig haben?

Antworten

Bsp.	2	3
1.		
2.		
3.		
4.		
5.		
6.		
7.		
8.		
9.		

1-9	89	78	67	56	44	33	22	11	0

Visuelle Division

Name: **Lösungsschlüssel**

Verwende die Beispiele mit den Figuren im Feld zur Beantwortung der Fragen.

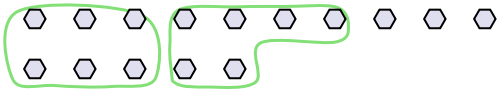

Bsp) Es gibt 15 Figuren unten.Wie viele Gruppen mit 6 kannst du daraus machen?Wie viele Figuren wirst du übrig haben?

1)

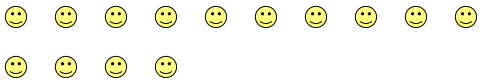

Es gibt 14 Figuren unten.Wie viele Gruppen mit 6 kannst du daraus machen?Wie viele Figuren wirst du übrig haben?

2)

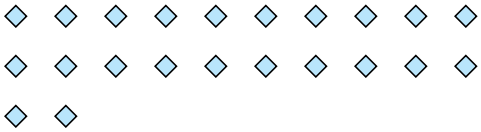

Es gibt 22 Figuren unten.Wie viele Gruppen mit 7 kannst du daraus machen?Wie viele Figuren wirst du übrig haben?

3)

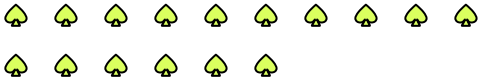

Es gibt 16 Figuren unten.Wie viele Gruppen mit 4 kannst du daraus machen?Wie viele Figuren wirst du übrig haben?

4)

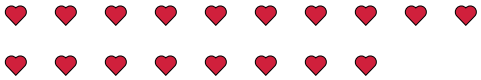

Es gibt 18 Figuren unten.Wie viele Gruppen mit 8 kannst du daraus machen?Wie viele Figuren wirst du übrig haben?

5)

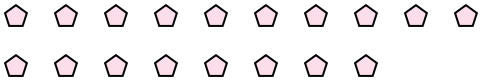

Es gibt 18 Figuren unten.Wie viele Gruppen mit 4 kannst du daraus machen?Wie viele Figuren wirst du übrig haben?

6)

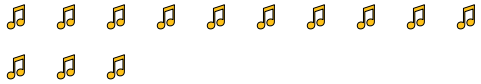

Es gibt 13 Figuren unten.Wie viele Gruppen mit 6 kannst du daraus machen?Wie viele Figuren wirst du übrig haben?

7)

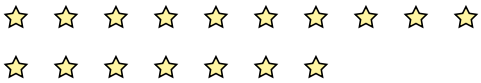

Es gibt 17 Figuren unten.Wie viele Gruppen mit 5 kannst du daraus machen?Wie viele Figuren wirst du übrig haben?

8)

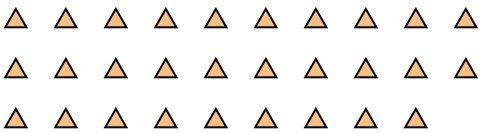

Es gibt 29 Figuren unten.Wie viele Gruppen mit 9 kannst du daraus machen?Wie viele Figuren wirst du übrig haben?

9)

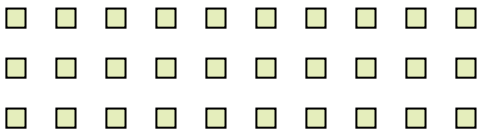

Es gibt 30 Figuren unten.Wie viele Gruppen mit 8 kannst du daraus machen?Wie viele Figuren wirst du übrig haben?

Antworten

Bsp.	2	3
1.	2	2
2.	3	1
3.	4	0
4.	2	2
5.	4	2
6.	2	1
7.	3	2
8.	3	2
9.	3	6

1-9	89	78	67	56	44	33	22	11	0