Formen zählen

Name:

Zählen Sie die Anzahl der gezeigten Formen.

1)

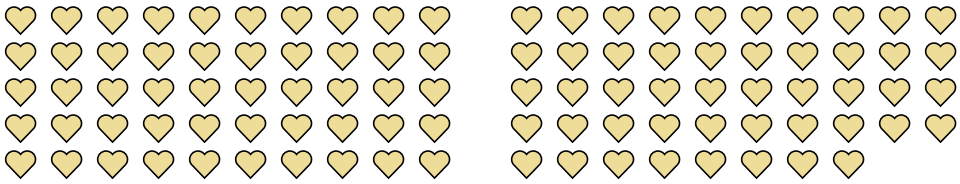

2)

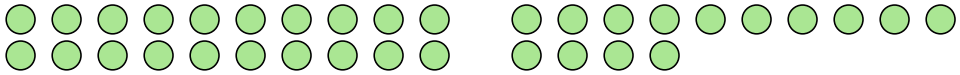

3)

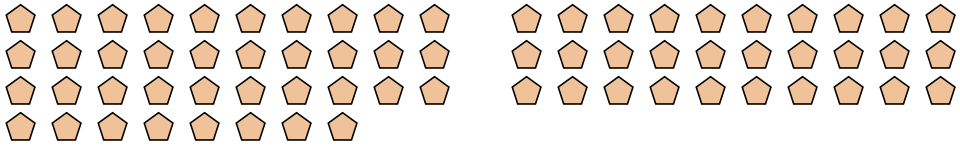

4)

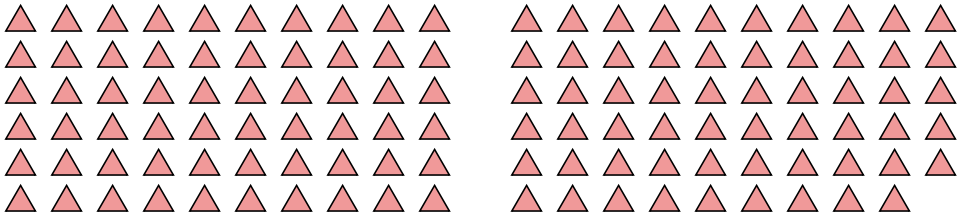

5)

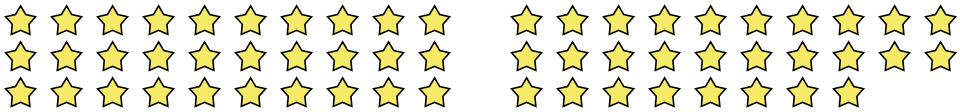

Antworten

1. _____
2. _____
3. _____
4. _____
5. _____

Formen zählen

Name: **Lösungsschlüssel**

Zählen Sie die Anzahl der gezeigten Formen.

1) 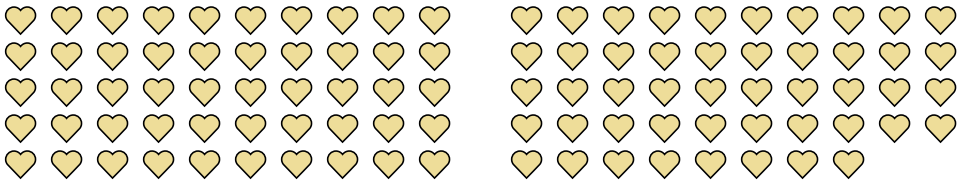

2) 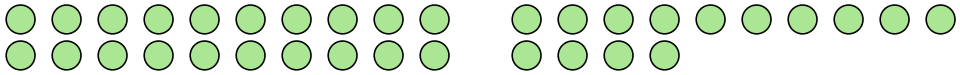

3) 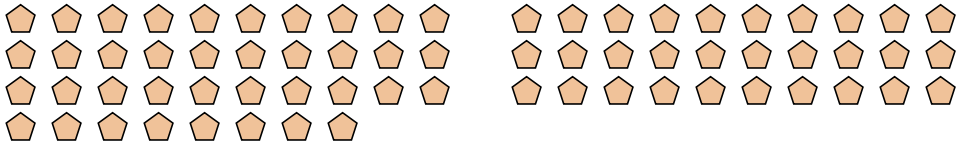

4) 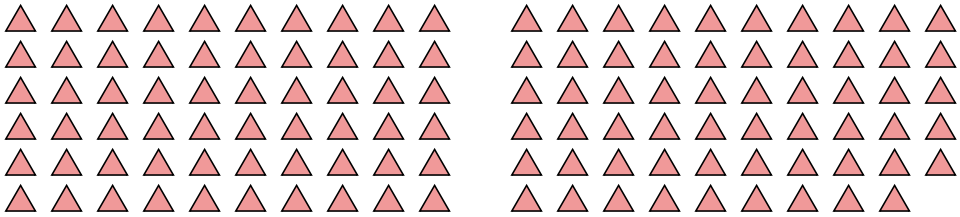

5) 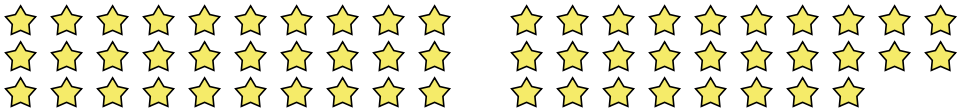

Antworten

1. **98**
2. **34**
3. **68**
4. **119**
5. **58**