Einen Zahlenstrahl auffüllen

Name:

Fülle die Lücken auf dem Zahlenstrahl auf. Der Zahlenstrahl wächst mit jedem Strich um eine Einheit.

1)

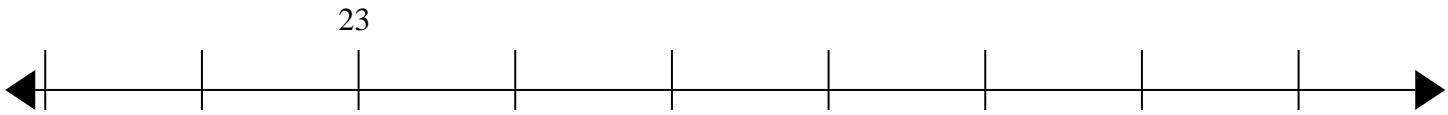

2)

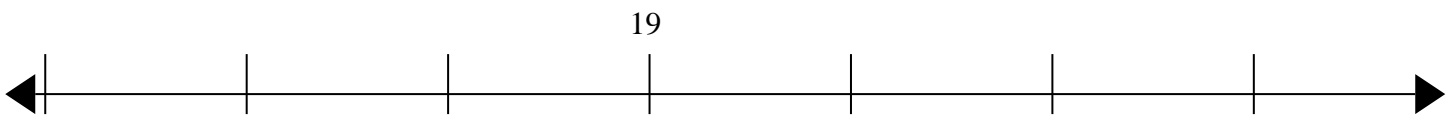

3)

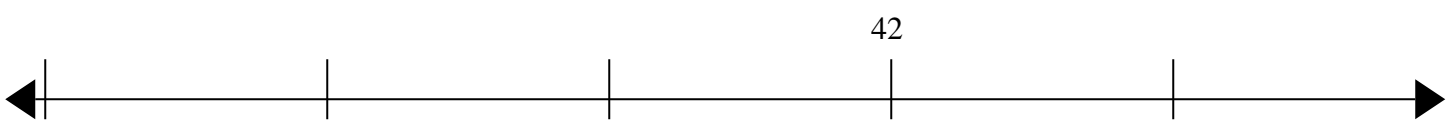

4)

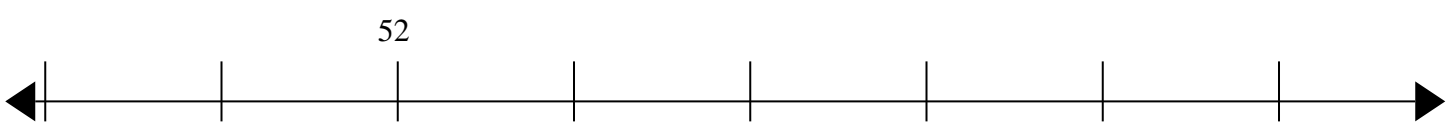

5)

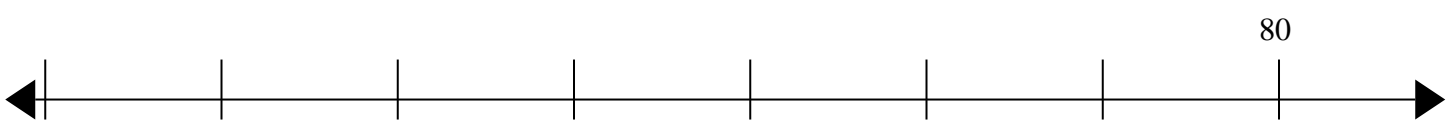

6)

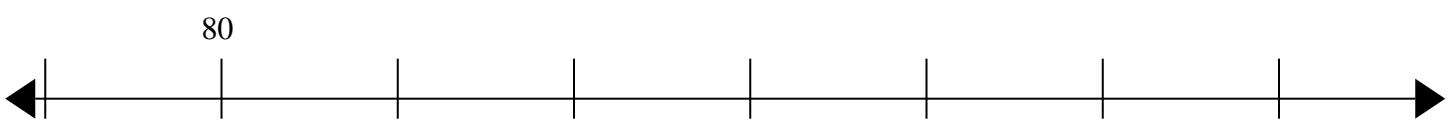

7)

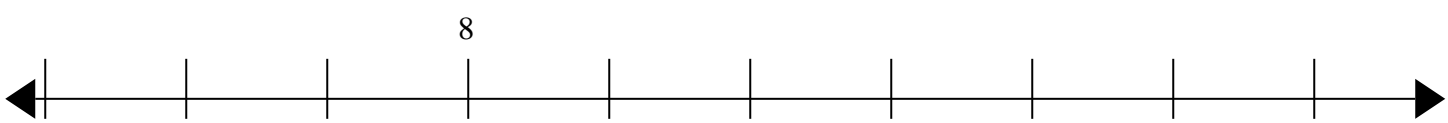

8)

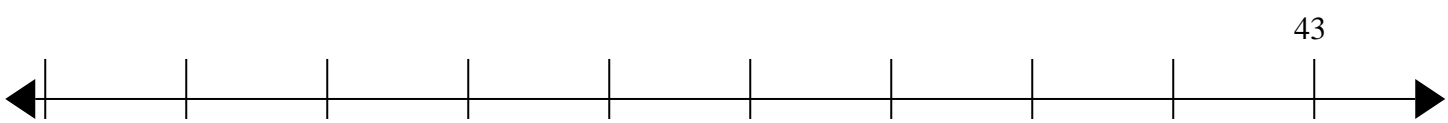

9)

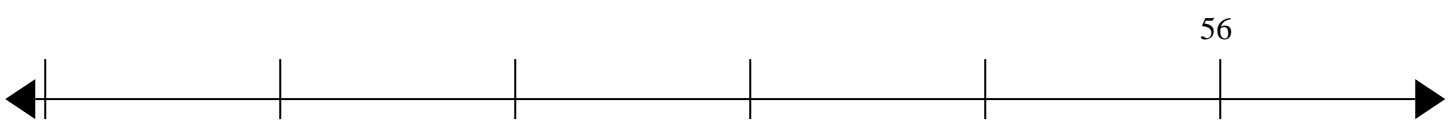

10)

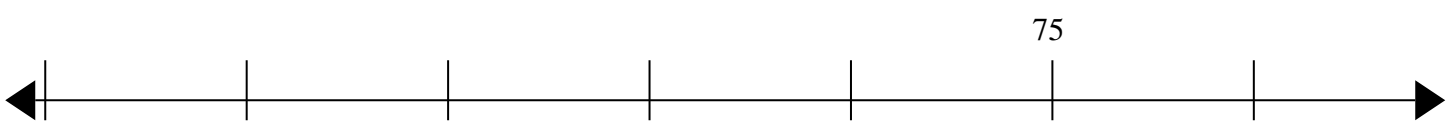

1-10	90	80	70	60	50	40	30	20	10	0

Einen Zahlenstrahl auffüllen Name: **Lösungsschlüssel**

Fülle die Lücken auf dem Zahlenstrahl auf. Der Zahlenstrahl wächst mit jedem Strich um eine Einheit.

1) 21 22 23 24 25 26 27 28 29

2) 16 17 18 19 20 21 22

3) 39 40 41 42 43

4) 50 51 52 53 54 55 56 57

5) 73 74 75 76 77 78 79 80

6) 79 80 81 82 83 84 85 86

7) 5 6 7 8 9 10 11 12 13 14

8) 34 35 36 37 38 39 40 41 42 43

9) 51 52 53 54 55 56

10) 70 71 72 73 74 75 76

1-10	90	80	70	60	50	40	30	20	10	0